حصة مراجعة حاسوب
للفرع المهني (ص٢٠١٧)

محمد توفيق

إعداد :

أ. محمد توفيق

- صفحتنا على الفيسبوك https://www.facebook.com/mohammad.tawfeeq.fares
(الأستاذ محمد توفيق)

س١ : ما هو ناتج كل من التعابير التالية إذا علمت أن X= -2 D = 4 W = 6 B = 2 A = 5

1. K=11 \ 3 * B Mod- D K=11 \ **3 * 2** Mod- 4 K = **11\ 6** Mod -4 K = **1 Mod -4** K=**1**	**2.** 20 / D * B ^ 3 + X 20 / 4 * **2 ^ 3** + -2 **20 / 4** * 8 + -2 **5 * 8** + -2 **40 – 2** **38**
3. (B + D MOD 3) + W ^ 2 ^0.5 (2 + **4 MOD 3**) + 6 ^ 2 ^0.5 (**2 + 1**) + 6 ^ 2 ^0.5 3 + **6 ^ 2** ^0.5 3 + **36 ^ 0.5** **3 + 6** **9** **نفذ Mod قبل الجمع**	**4.** 7 ^ (W Mod B) - D – X 7 ^ (**6 Mod 2**) - 4 - -2 **7 ^ 0** - 4 +2 **1 - 4** + 2 -3 + 2 **-1**
انتبه: **.5** 36 ^ (1 / 2) = 6 36 ^ 0.5 = 6	**أولويات إيجاد ناتج التعبير الحسابي:** ١. الأقواس ( ) ٢. الأس ^ ٣. الضرب والقسمة بناتج حقيقي (/) ٤. القسمة بناتج صحيح (\ ) ٥. باقي القسمة (**MOD**) ٦. الجمع (+) والطرح (−) في حال تساوي الأولوية التنفيذ من اليسار لليمين
6. 36 ^ 1 / 2 = 18 36 ^ (1 \ 2) = 1 8 ^ 0. 5 * 8 ^ (3/6) = **8**	
7. -4 ^ 2 = -16 (-4) ^ 2 = 16	3 Mod 5 = 3 **في Mod إذا مطلق الأول أصغر من مطلق الثاني فالجواب الأول** **6.** 17 mod -3 = **2** **إشارة ناتج MOD نفس إشارة العدد الأول**

س٢ : حول كل من التعابير الحسابية التالية إلى ما يقابلها في لغة بيسك:

التعبير بلغة Qbasic	التعبير الجبري
((2*X +3) / (10 + X)) ^ 0.5 + Y	$\sqrt{\frac{2X+3}{10+X}} + Y$
((2*A – 5) / X) / (3*(Y+2))	$\frac{2A-5}{X} \div 3(Y+2)$
(B - 2*X) / (Y+2*C)	$\frac{B-2X}{Y+2C}$
(X ^ (K+M) – 4*A*C) ^ 0.5	$\sqrt{x^{K+M} - 4AC}$

تذكر أن: القواعد الأساسية لتعريف المتغيرات: ١. يبدأ اسم المتغير بحرف. ٢. لا يحتوي اسم المتغير على رموز خاصة أو فراغات. ٣. لا يتجاوز عدد خانات اسم **المتغير العددي** ٤٠ خانة و٤١ خانة **للمتغير الرمزي**. ٤. لا يكون اسم المتغير من كلمات qbasic المحجوزة. ٥. ينتهي اسم المتغير الرمزي بإشارة $	**تذكر أن : مجموعات الرموز المستخدمة في Qbasic:** ١. **مجموعة الحروف**: من A - Z ٢. **مجموعة الأرقام**: من 0 - 9 ٣. **الرموز الخاصة**. ..... = @ + $? >

س٣: أعط مثالاً واحداً على كل من :

المسمى	مثال	ملاحظات
ثابت عددي	15	رقم
ثابت رمزي	" 15A?-"	" أي شيئ "
متغير عددي	AB	يحقق الشروط
متغير رمزي	AB$	يحقق الشروط $
B = A + 5	ليس تعبيراً حسابياً	بسبب وجود إشارة =
A + 5	**تعبير** حسابي بسيط	عملية حسابية واحدة
(A + 5) ^ 2	**تعبير** حسابي مركب	أكثر من عملية حسابية
+ - * / \ MOD ^	**معامل (عملية)** حسابي	

تذكر أن :

١. **اسم ملف تشغيل** بيسك **Qbasic.exe** ٢. **Exe**: **امتداد ملف التشغيل** ٣. **Esc** للخروج من الشاشة الترحيبية والدخول إلى الشاشة الرئيسية ٤. **ALT** لتفعيل شريط القوائم (اللوائح)	٥. **BAS** امتداد ملف (برنامج) بيسك ٦. **الأسهم :** للتنقل بين اللوائح ٧. **Enter**: الانتقال إلى سطر جديد و اختيار الخيار المطلوب من للوائح
٨. ترقيم الجمل عند كتابة البرنامج **اختيارية** ٩. طرق تنفيذ البرنامج في Qbasic • اختيار **الأمر** START من **لائحة** RUN • الضغط على **مفتاح** F5 • الضغط على **مفتاحي** SHIFT+F5 • الضغط على <F5 = RUN> من **شريط الحالة**.	١٠. **القوائم** المستخدمة في Qbasic. **VIEW FILE EDIT RUN OPTIONS DEBUG SEARCH**

س٤: صحح الخطأ إن وجد في كل من الجمل التالية:// نعتمد على الصيغة العامة لكل جملة.

الرقم	الجملة	تصحيح الخطأ إن وجد	حل آخر
1	5 = 2 + 3	**A5 = 2 + 3**	
2	M = 2 $(3Y-10)^2$	M = 2 * (3*Y-10)^2	
3	Let2 = 8 * Rem	Let2 = 8 * **Reem**	
4	REM$ = 6	**Rem$ = "6"**	**Rem $ = "6"**
5	REM = "6"	**صحيحة**	
6	CLS$ = "mh" * 2B	CLS$="mh"+"2B" / CLS$="mh *2B"	CLS$ = "mh" + B**2$**
7	InBut a ; bcde	**Input "a" ; bcde**	**Input a , bcde**
8	Input "Insert No "; A ; N		Input "Insert No "; A **,** N
9	print ali ,10 ; End3	**صحيحة**	
10	prent ali , Cls , 3 / (X-X)	**print** ali , **Clss** , 3 / **(X+X)** لا يجوز القسمة على صفر	**print** ali ,**Clss** , 3 / **(X-1)**
11	Print "Avg = ; Avg	Print "Avg =" ; Avg	Print "Avg=; Avg"
12	Print	**صحيحة**	
13	Input	Input A	

س٥: ما هو ناتج تنفيذ كل من البرامج التالية: // القيمة النهائية للمتغير

البرنامج١	الناتج	البرنامج٢	الناتج
REM X = 5 A$ = "ALI" Y = X+ 2 X = Y ^ 2 PRINT X , "A$"	4 A$	PRINT B B = 2.5 A = - 2 PRINT B –A	0 4.5

البرنامج٣	الناتج	البرنامج ٤	الناتج
Let X = 2 Print LetX ; Print –X	0 -2	Input X , X Print X ; "*" ; X " ; "=" ; X*X علما أنه تم إدخال القيم الآتية 3 ,2 ?	3 * 3 = 9

البرنامج٥	الناتج	لو طلب القيمة النهائية لx
X = A+B A = 3 B = 4 Print A , X	3 0	X = 0

البرنامج ٦	الناتج
A$ = "5" B$ ="3" Print "A$ + B$" Print A$+B$ Print "A$" + "B$" **Print "My_Country_Is", Jordan**	A$+B$ 53 AB My_Country_Is 0

البرنامج ٧	الناتج	البرنامج ٨	
A = 5 B = A – a a = 7 Print B , Print A ; a	0 7 7	A$ = "Just" B$ = "AAA" Print B$ + Just$ Print Just$ Print B-1	**AAA** **-1**

البرنامج٩	الناتج	لو طلبالقيمة النهائية لـX
9) A = 3 X = A +B B = 4 End Print X	شاشة فارغة	**X = 3**

س٦: اكتب جملة برمجية واحدة لـ

١. **تعيين** النص AB للمتغير K$ **K$ = "AB"**	٢. **تعيين** ضعف المتغير B للمتغير X **X = 2*B**
٣. **طباعة** معدل الطالب(AVG) مستخدماً **العنونة** Avg = **Print "Avg=" ; AVG**	٤. **إدخال** اسم طالب ومعدله مستخدماً رسالة الإعلامInsert Data **Input " Insert Data" ; Nm$, Avg**
٥. **طباعة** الجذر التربيعي لمجموع A و B في الحقل الثاني **Print , (A+B) ^ 0.5**	٦. **تسجيل الملاحظة** Hi Students في البرنامج **(توثيق العبارة Hi Students)** **Rem Hi Students**
٧. **إضافة** ٥ لمعدل الطالب Avg **Avg = Avg + 5**	٨. **تعيين** حاصل قسمة B على ١٠ للمتغير A **A = B / 10** ٩. **طباعة باقي قسمة A على ١٠.** **Print A Mod 10**
١٠. **طباعة ثلاثة مضاعفات للمتغير X** **Print 2*X , 3*X , 4*X**	١١. **طباعة ثلاثة أمثال(أضعاف) المتغير X في السطر الثاني** **Print, , , , , 3*X**
١٢. **إدخال قيمتين عدديتين** **Input A , B**	١٣. **إدخال ثلاث قيم رمزية** **Input A$, B$, C$**

س٧: أكتب برنامج بلغة بيسك:

أ) لإيجاد وطباعة قيمة W في التعبير الآتي علماً أن B=2 $W = \frac{\sqrt{2(10-2B)}}{7x^{0.5}} + Y$	ب) **لإدخال** رقمين وطباعة معدليهما؟	ج) لحساب وطباعة كل من Y , Z علما أن $Y = \frac{2X-5}{3}$ و $Z = 3Y - X + F$
B =2 **Input Y,X** **W=((2*(10 – 2*B))^0.5) / (7 *X^0.5) +Y** **Print W**	**Input A,B** **Avg = (A+B) / 2** **Print Avg**	**Input X , F** **Y = (2*X – 5) / 3** **Z = 3*Y – X + F** **Print Y , Z**

د) **لقراءة** كمية المبيعات **الشهرية** لموظف و**حساب وطباعة** راتبه **السنوي** والذي يساوي ٢٥% من كمية المبيعات؟	هـ) لحساب وطباعة مساحة مثلث إذا علمت أن مساحة المثلث تساوي ٠,٥ * القاعدة * الارتفاع **القانون:** A = 0.5 * B * W
Input M **S = (25/100)*(M*12)** **Print S**	**Input B , W** **A = 0.5 * B * W** **Print A**

س٨. ادرس البرنامج الآتي ثم أجب عن الأسئلة الخاصة به :

البرنامج	الأسئلة	الجواب
Cls Rem Cls Cls Cls2 = 5 End Cls A = 7	١. كم مرة سيتم مسح شاشة المخرجات؟	٢
	٢. كم عدد جمل التعيين التي ينفذها البرنامج؟	١
	٣. كم عدد المتغيرات العددية في البرنامج؟	١
	٤. كم عدد الجمل التي لا ينفذها البرنامج؟	٣

س٩:استخرج من البرنامج الآتي:

```
REM HI STUDENTS
INPUT "2 VALUE" ; A , Z$
Z$ = "Ali"
S = A + S ^ 3
Print "S=" ; S
END
```

١. متغير عددي	٢. ثابت عددي	٣. متغير رمزي	٤. ثابت رمزي	٥. تعبير حسابي بسيط
A أو S	3	Z$	"2 VALUE" "Ali"	S^3

٦. تعبير حسابي مركب	٧.معامل حسابي	٨. جملة تعيين لمتغير عددي	٨. جملة تعيين لمتغير رمزي
A+S^3	+ أو ^	S= A + S^3	Z$ = " Ali"

٩. رسالة إعلام "2 VALUE"
١٠. رسالة عنونة "S="
١١. جملة غير تنفيذية REM HI STUDENTS
١٢. جملة اختيارية END
١٣. جملة إدخال INPUT "2 VALUE" ; A,Z$
١٤. جملة طباعة Print "S=" ; S

انتبه:

١) عند استخراج رسالة إعلام فإن الإجابات التالية خاطئة: ; "2 VALUE" أو "2 VALUE" **INPUT** أو "2 VaLUE"
حيث يتم استخراجها دون أي تغيير أو إضافة.

٢) عند استخراج جملة تعيين الإجابة التالية خاطئة: **Let** S = A + S ^ 2
لعدم وجود Let في البرنامج. أما لوكانت موجودة في البرنامج فإنها تكتب.

س١٠. أ. ادرس البرنامج الآتي ثم أجب عن الأسئلة التي تليه :

```
Rem = 5
B = Reem + 3
A = B * 3
Print B , Reem
Rem Cls
End
Let X = 5
```

١. استخرج من البرنامج كلمتين محجوزتين في لغة Qbasic؟

فقط End و Print و Rem

ملاحظة: **لا نستخرج** Cls **لأنها بعد** Rem

لا نستخرج Let **لأنها بعد** End

٢. ما ناتج البرنامج كما يظهر على شاشة المخرجات. 0 3

ب. ادرس التعبير الآتي ثم أجب عن الأسئلة التي تليه :

4 / 8 * 6 + (-3) ^ 2 -2 ^ 2

١. ما هو ناتج التعبير السابق؟

4 / 8 * 6 + **(-3) ^ 2** -2 ^ 2
4 / 8 * 6 + 9 **-2 ^ 2**
4 / 8 * 6 + 9 - 4
0.5 * 6 + 9 - 4
3 + 9 - 4
12 - 4
8

٢. أعد كتابة التعبير كاملاً بحيث تنفذ عملية الضرب قبل عملية القسمة دون تغيير موضعيهما

4 / **(8 * 6)** + (-3) ^ 2 -2 ^ 2

س١١ : أعد كتابة المقاطع الآتية المكتوبة بلغة Qbasic بجملة واحدة صحيحة ، حسب المطلوب مقابل كل منها ، بما لا يؤثر على نتيجتها

الرقم	المقطع	المطلوب	الحل
١	Print A$;; B$	دون استخدام الفاصلة المنقوطة	Print A$ + B$
٢	Print "Insert No" Input N	باستخدام جملة الادخال	Input "Insert No" ; N
٣	A=X+3 B=A/2 C = A*B+10 Print C	باستخدام جملة الطباعة فقط	Print (X+3)*((X+3)/2)+10
٤.	X = 3 B = X^2 Print B	باستخدام جملة الطباعة فقط	Print 9 أو Print 3^2
٥.	Print A , Print B ; Print C	باستخدام جملة الطباعة فقط	Print A , B ; C

س١٢ : ادرس البرنامج الآتي ثم أجب عن الأسئلة الخاصة به :

البرنامج	الأسئلة	الجواب
Input X , X$ Cls Input Y , Y$ Print "OK" Rem L = 7 S = X+10 Print Print S , Z$ End F = X – Y + R	١. كم عدد جمل الإدخال التي ينفذه البرنامج؟	٢
	٢. كم عدد جمل الطباعة التي ينفذه البرنامج؟	٣
	٣. كم عدد جمل التعيين التي ينفذه البرنامج؟	١
	٤. كم عدد الجمل التي يمكن حذفها دون أن تتأثر نتيجة البرنامج؟	٥
	٥. كم عدد الثوابت الرمزية في البرنامج؟	١
	٦. كم عدد المتغيرات العددية في البرنامج؟	٣

أنظمة العد والبوابات المنطقية

س١ : أ. قارن بين نظام العد العشري ونظام العد الثنائي من حيث الأساس والرموز المستخدمة في كل منها .

النظام	الأساس	الرموز
النظام العشري	١٠	٠،١،٢،٣،٤،٥،٦،٧،٨،٩
النظام الثنائي	٢	٠ ، ١

ب. أكمل الجدول التالي :

العدد العشري	العدد الثنائي
١٧	١٠٠٠١
٥٥	١١٠١١١
$(٣٧)_{١٠}$	١٠٠١٠١
١١٥	$(١١١٠٠١١)_{٢}$

ج. ما مدى صحة العبارات الآتية : $(٢١١)_{١٠} > (١١١٠١٠١)_{٢}$

$(٢١١)_{١٠} > (١١٧)_{١٠}$ عبارة صحيحة

د. أكمل العد التسلسلي في الجدول التالي :

$(١١٠١)_{٢}$	$(١١١٠)_{٢}$	$(١١١١)_{٢}$	$(١٠٠٠٠)_{٢}$	$(١٠٠٠١)_{٢}$	$(١٠٠١٠)_{٢}$

س٢ : أ. أكمل جدول الصواب والخطأ للعبارة المنطقية التالية : Not A AND (B OR Not C)

A	B	C	Not C	(B OR Not C)	Not A	Not A AND (B OR Not C)
T	T	F	T	T	F	F
T	F	F	T	T	F	F
F	T	T	F	T	T	T
F	F	T	F	F	T	F

ب. أكمل جدول الصواب والخطأ

A	B	C	Not A OR B	A OR B AND C
True	True	False	True	True
True	False	False	False	True
False	False	True	True	False
False	True	True	True	True

تمثيل البوابات المنطقية.

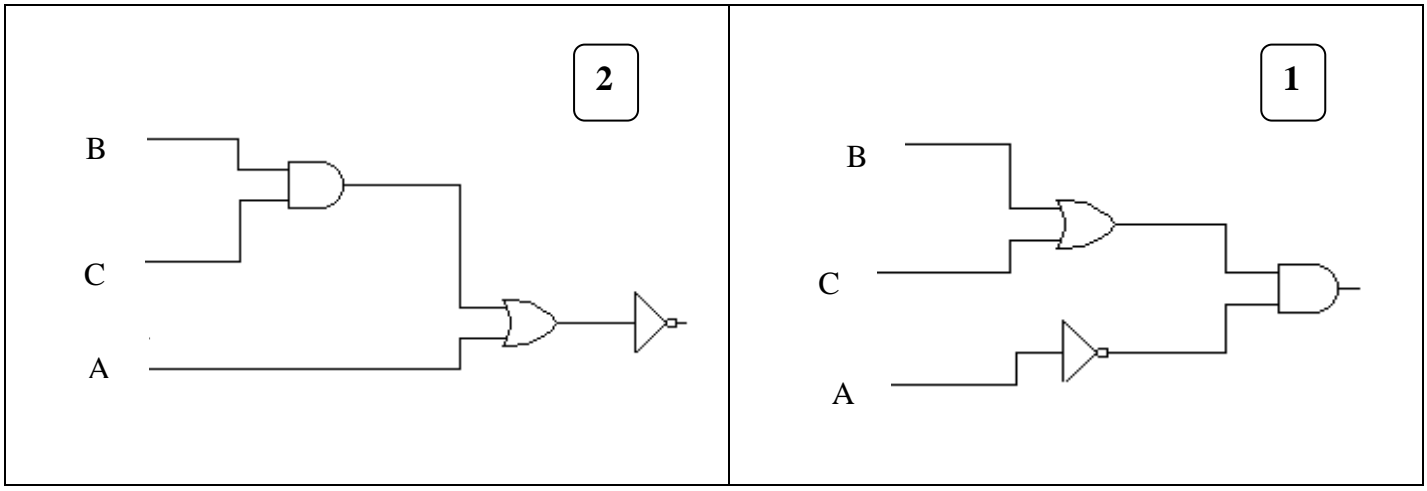

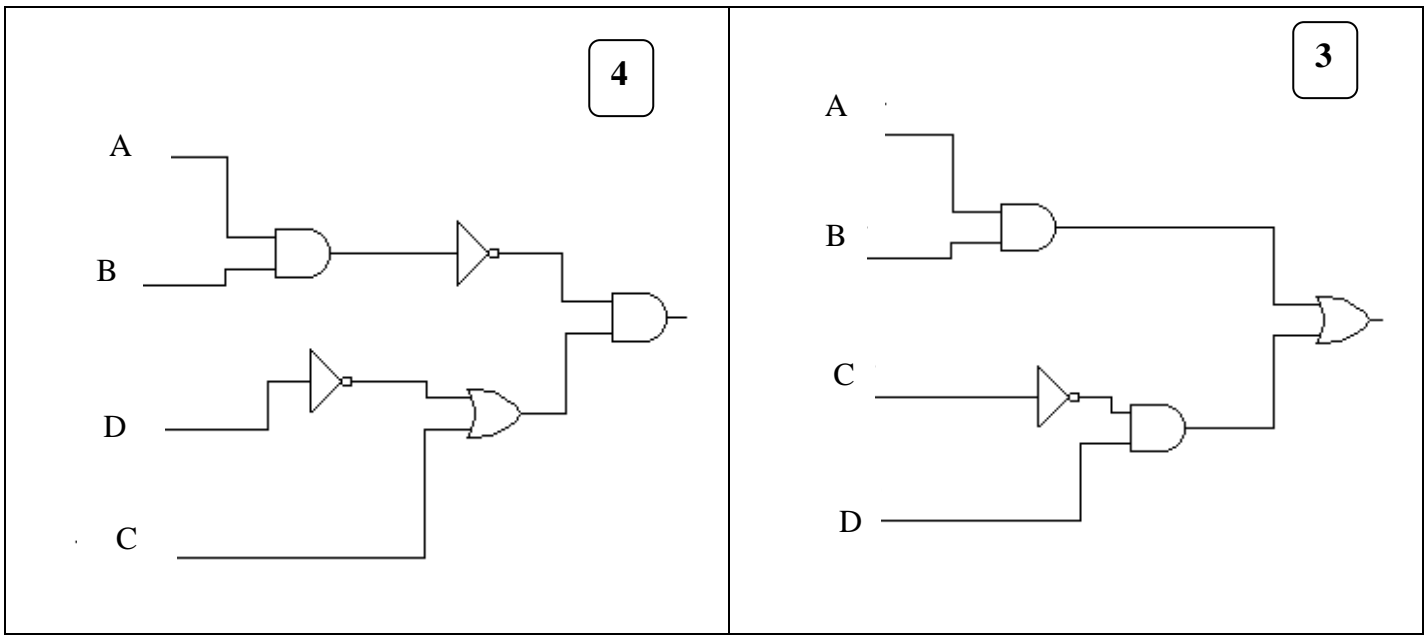

س٣ : أ. مثل كل من العبارات الآتية باستخدام البوابات المنطقية

2. NOT (A OR B AND C)	1. NOT A AND (B OR C)
4. Not(A And B) And (Not D OR C)	3. A AND B OR NOT C AND D

الحل:

ب. ما الناتج النهائي للعبارة ٣ إذا كانت A=1، B=1، C=0، D=0

A AND B OR NOT C AND D
1 AND 1 OR **NOT 0** AND 0
1 AND 1 OR 1 AND 0
1 OR **1 AND 0**
1 OR 0
1

ج. ما الناتج النهائي للعبارة ٤ إذا كانت A=0، B=1، C=1، D=0

Not(A And B) And (Not D OR C)
Not(**0 And 1**) And (Not 0 OR 1)
Not 0 And (**Not 0** OR 1)
Not 0 And (**1 OR 1**)
Not 0 And 1
1 And 1
1

د. إذا كانت A = False B = False C = True ، D = True ما ناتج العبارة

A OR NOT D AND (B OR C)
False OR NOT True AND (**False OR True**)
False OR **NOT True** AND True
False OR **False AND True**
False OR False
False

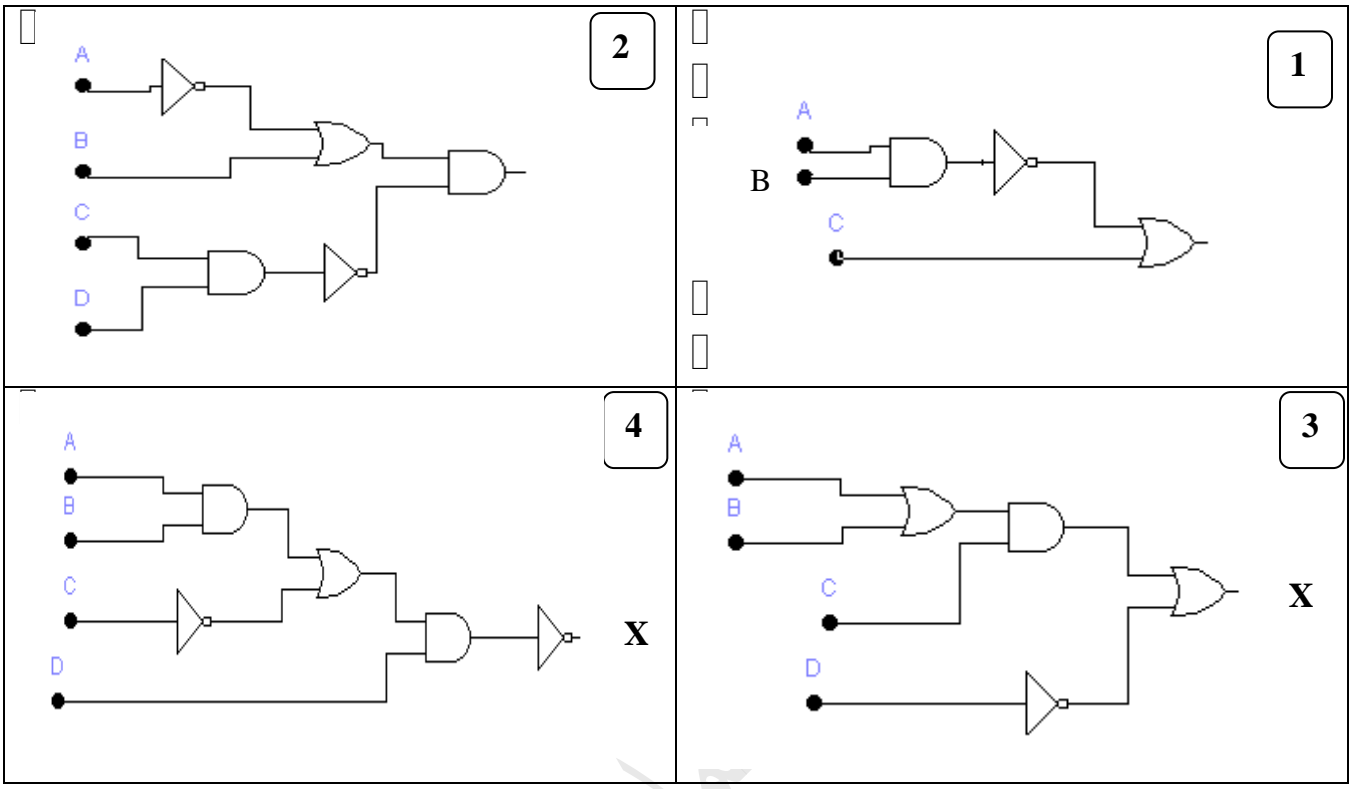

س٤: أ. اكتب العبارة المنطقية التي تمثلها كل من الآتية:

الحل:

1. Not (A AND B) OR C	2. (Not A OR B) AND NOT (C AND D)
3. (A OR B) AND C OR NOT D **أو** ((A OR B) AND C) OR NOT D	4. NOT ((A AND B OR NOT C) AND D) **أو** NOT (((A AND B) OR NOT C) AND D)

ب. ما هي قيمة المخرجات X في الشكل رقم ٣ علماً أن A=1 ،B=1 ،C=0 D=0 **الجواب : 1**

ج. ما هي قيمة المخرجات X في الشكل رقم ٤ علماً أن A=1 ،B=0 ،C=0 D=1 **الجواب : 0**

مخطط سير العمليات التتابعي

س١: أ) اكتب خوارزمية وارسم مخطط سير العمليات لحساب مساحة مستطيل ومحيطه.

الخوارزمية	مخطط سير العمليات
الحل **تحليل المشكلة** **المدخلات:** طول المستطيل وعرضه. **المخرجات:** مساحة المستطيل ومحيطه. **القانون:** مساحة المستطيل= الطول × العرض. محيط المستطيل= (الطول + العرض) × ٢. **الخوارزمية** ١- ابدأ . ٢- ادخل قيمة طول المستطيل L، وقيمة عرض المستطيل W. ٣- جدّ مساحة المستطيل A حسب المعادلة: A=L × W. ٤- جدّ محيط المستطيل C حسب المعادلة: C = 2 × (L + W). ٥- اطبع قيم كل من C، A. ٦- توقف.	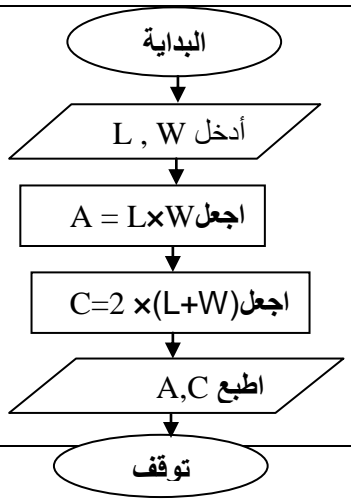

ب) اكتب خوارزمية و ارسم مخطط سير العمليات لحساب وطباعة X . $X = \frac{B(3+A)}{C}$

الخوارزمية	مخطط سير العمليات	لو ظلب برنامج بلغة بيسك
١. البداية ٢. أدخل قيمة كل من **A,B,C** ٣. جد قيمة **X** حسب المعادلة $X = \frac{B(3+A)}{C}$ ٤. اطبع قيمة X. ٥. توقف	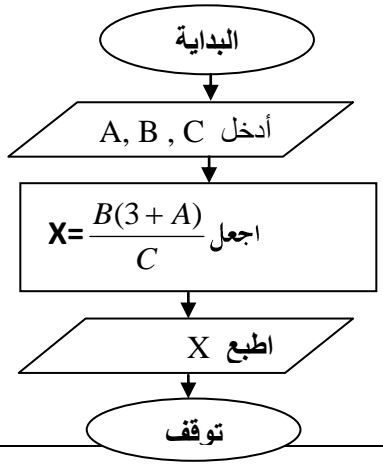	**Input A , B , C** **X = (B*(3+A)) / C** **Print C** **End**

ج) اكتب خوارزمية وارسم مخطط سير العمليات لحساب الكثافة السكانية (D) لدولة ما إذا عُلم عدد سكانها (P) ومساحتها (A) وأن الكثافة السكانية تساوي عدد السكان مقسوماً على المساحة.

الخوارزمية	مخطط سير العمليات	لو ظلب برنامج بلغة بيسك
١. البداية ٢. أدخل عدد السكان **P** والمساحة **A** ٣. جد قيمة الكثافة السكانية **D** حسب المعادلة $D = \frac{P}{A}$ ٤. اطبع الكثافة السكانية D. ٥. توقف.	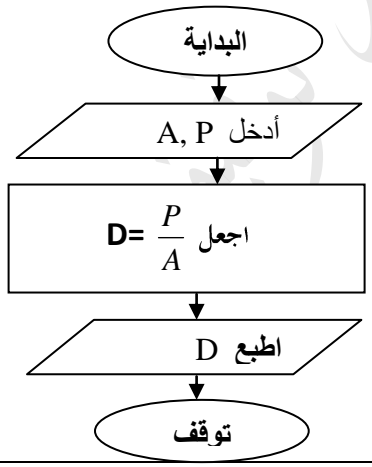	**Input A , P** **D = P / A** **Print D** **End**

ملاحظات:

١. **تسمى الرموز** A و P و D **متغيرات**

٢. **إذا تم وضع الخطوة ٥ بدلاً من الخطوة ٤ ستتوقف الخوارزمية ولن يتم طباعة قيمة الكثافة** D.

٣. **إذا تم إدخال قيمة** P = 1000 **و** A = 10 **فإن ناتج الخوارزمية** 100

د) ارسم مخطط سير العمليات لإدخال قيمة المبيعات اليومية للبقالة(M) ، وحساب وطباعة كل من مجموع المبيعات الشهرية(S)، والربح الصافي الشهري(Net) الذي يقدر بنسبة ١٠ ٪ من المبيعات.

لو طلب الخوارزمية	مخطط سير العمليات	لو ظلب برنامج بلغة بيسك
١. البداية ٢. أدخل قيمة المبيعات اليومسة **M** ٣. جد مجموع المبيعات الشهرية **S** حسب المعادلة **S = 30 *M** ٤. جد الربح الصافي الشهري **Net** حسب المعادلة **Net =10%*S** ٥. اطبع قيمة المبيعات الشهرية **S** وصافي الربح الشهري **Net** ٦. توقف	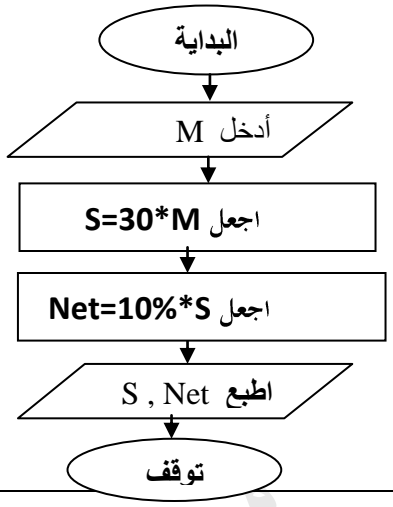	**Input M** **S = 30 *M** **Net = (10/100) * S** **Print S , Net** **End**

هـ) يمنح أحد التجار خصماً قدره ١٠٪ من قيمة الفاتورة. ارسمي مخطط سير العمليات لإدخال قيمة الفاتورة (F) وحساب وطباعة قيمة الخصم (D) والقيمة النهائية للفاتورة (Final).

لو طلب الخوارزمية	مخطط سير العمليات	لو ظلب برنامج بلغة بيسك
١. البداية ٢. أدخل قيمة الفاتورة **F** ٣. جد قيمة الخصم **D** حسب المعادلة **D = 10% * F** ٤. جد القيمة النهائية للفاتورة **Final** حسب المعادلة **Final = F - D** ٥. اطبع قيمة الخصم **D** وقيمة الفاتورة النهائية **Final** ٦. توقف	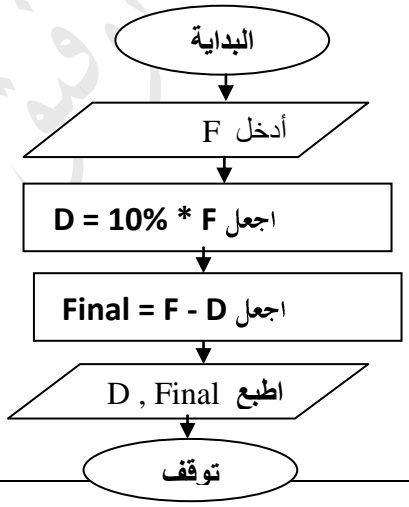	**Input M** **S = 30 *M** **Net = (10/100) * S** **Print S , Net** **End**

ملاحظات: ١. لا بد من حل نماذج لامتحانات وزارية سابقة.

٢. في هذه الأوراق تم التركيز على الجانب العملي من المادة لذلك لا بد من الاعتناء بالجانب النظري.

٣. إن لاحظت أي خطأ مطبعي أرجو إعلامي بذلك

٤. للحصول على أمثلة إضافية راجع دوسية الأولى في الحاسوب

٥. إن توفر وقت سوف أقوم بتجهيز أوراق للجانب النظري من المادة.

- تابع صفحتنا على الفيسبوك **https://www.facebook.com/mohammad.tawfeeq.fares**
- (الأستاذ محمد توفيق)