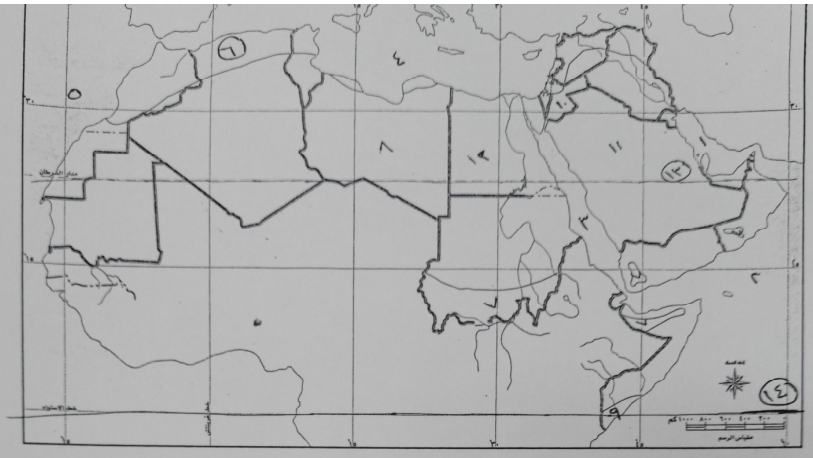

تدريب :

بين ما تمثله الارقام التالية ؟

أ- مسطحات مائية :

١- الخليج العربي

٢- (بحر العرب) المحيط الهندي

٣- البحر الأحمر

٤- البحر المتوسط

٥- المحيط الاطلسي

ب- اقاليم جغرافية :

٦- اقليم البحر المتوسط

٧- الاقليم المداري (في الصومال والسودان واليمن وعمان)

٨- الاقليم الصحراوي

٩- الاقليم الاستوائي (في الصومال)

ج- دول :

١١- الاردن

١٢- السعودية

١٣- مصر

د- دائرة عرض :

١٢- دائرة عرض مدار السرطان

١٤- خط الاستواء

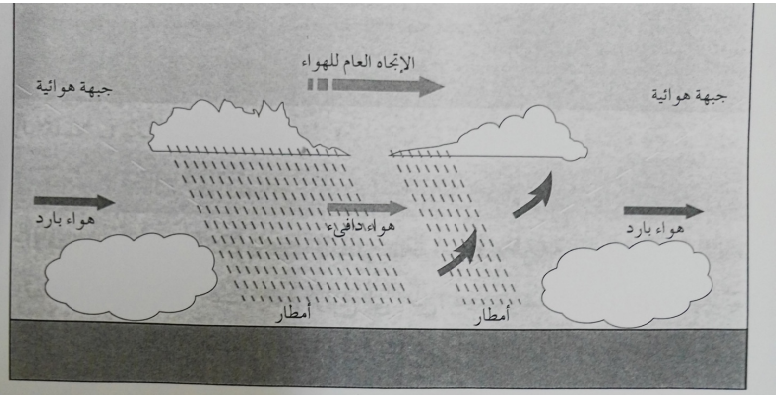

الشكل رقم (١– ٩): الأمطار الإعصارية.

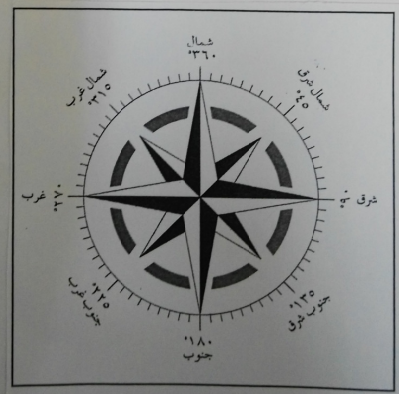

الشكل رقم (١– ٤): تحديد اتجاه الرياح.

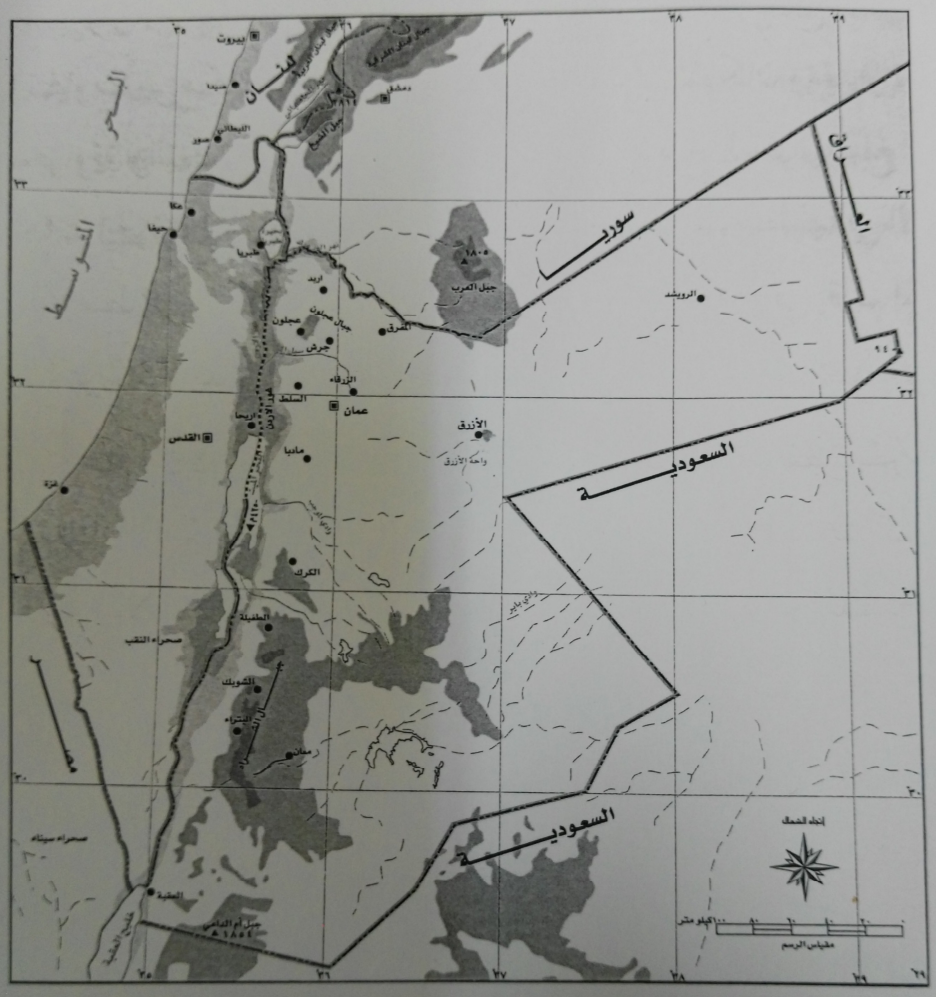

الشكل رقم (١– ٢٤): موقع الأردن الفلكي والجغرافي.

لدول المحيطة بالأردن.

طح المائي المجاور للأردن؟

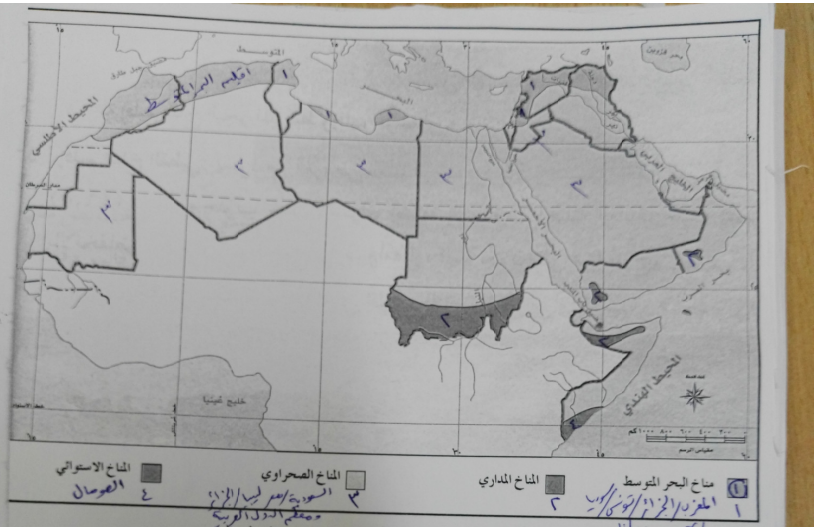

الشكل رقم (١– ٢٣): الأقاليم المناخية في الوطن العربي.

• في أيّ الدول يسود المناخ المداري؟

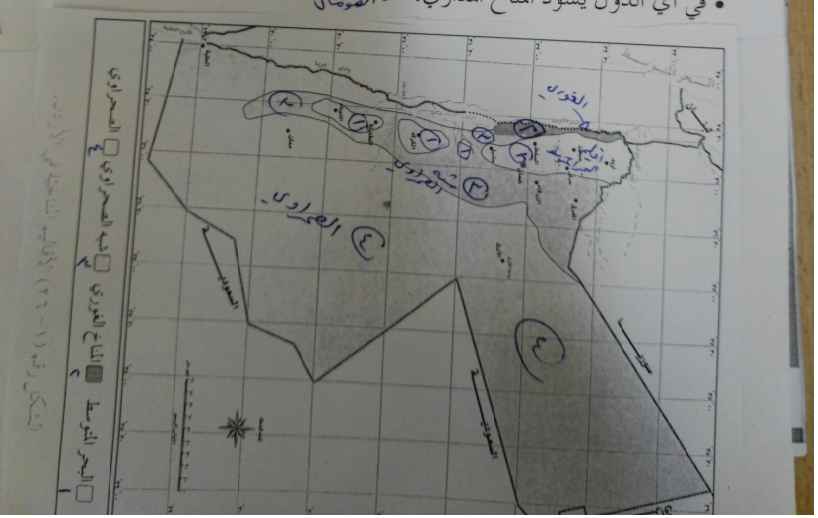

الشكل رقم (١– ٢٦): الأقاليم المناخية في الأردن.

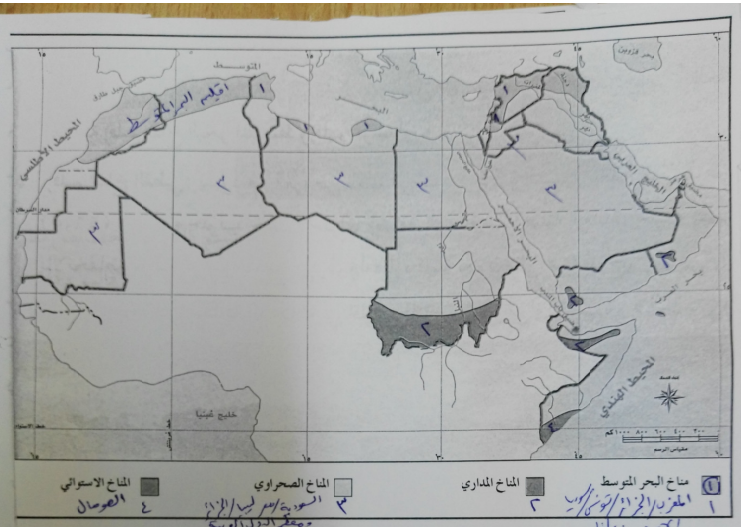

الشكل رقم (١– ٢٣): الأقاليم المناخية في الوطن العربي.

• في أيّ الدول يسود المناخ المداري؟

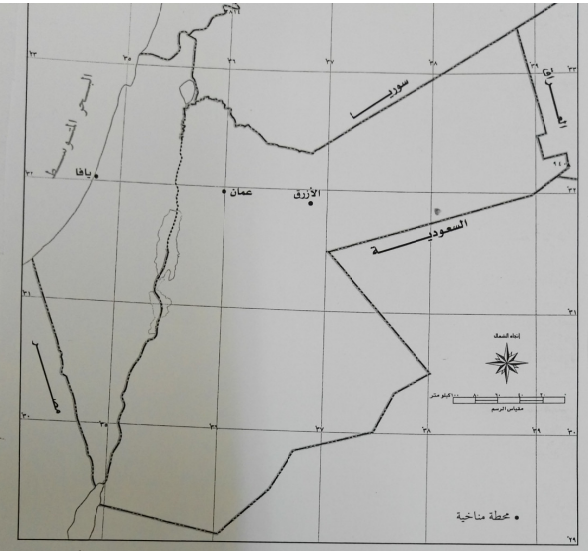

الشكل رقم (١– ١٠): أثر البعد عن المسطحات المائية واختلاف الحرارة والأمطار.

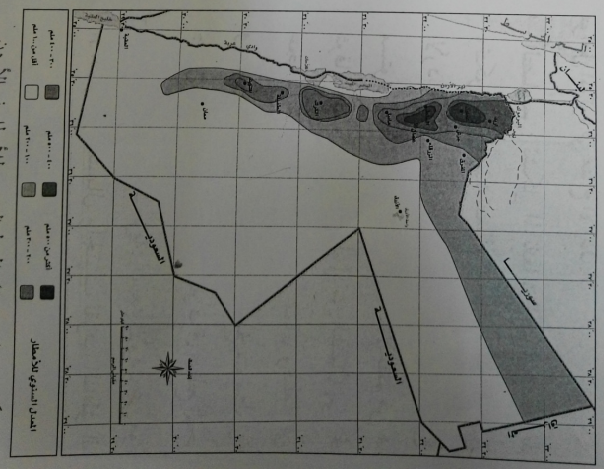

الشكل رقم (١– ٢٥): المعدل السنوي للأمطار في الأردن.

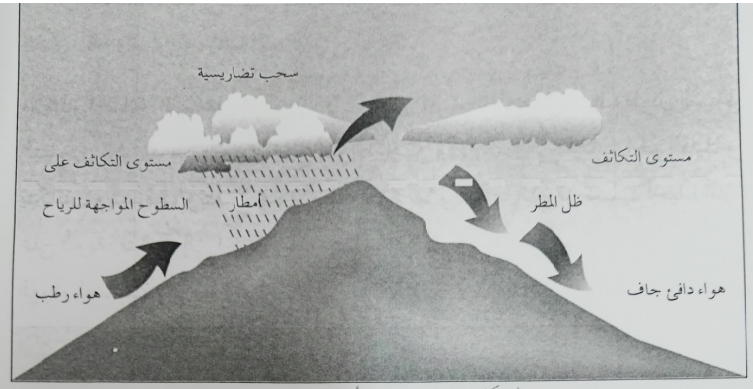

الشكل رقم (١– ٨): الأمطار التضاريسيّة.

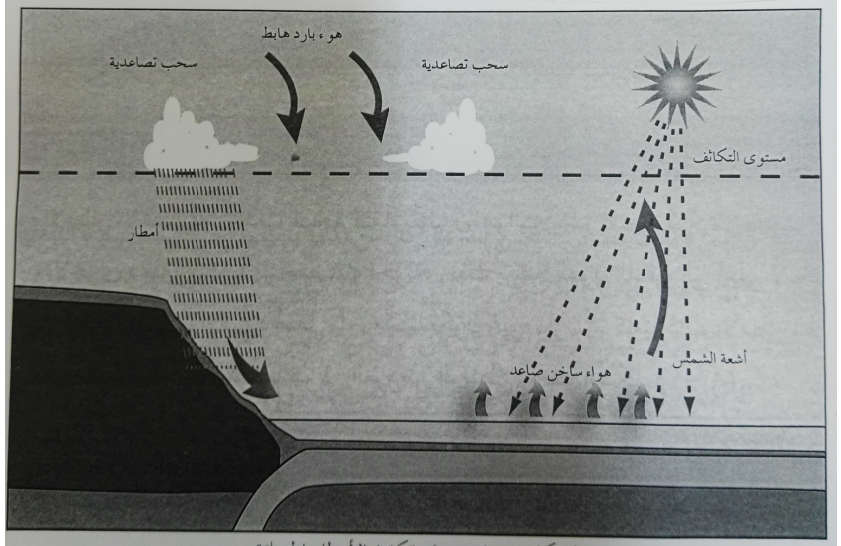

الشكل رقم (١– ٧): تكوّن الأمطار الحمليّة.

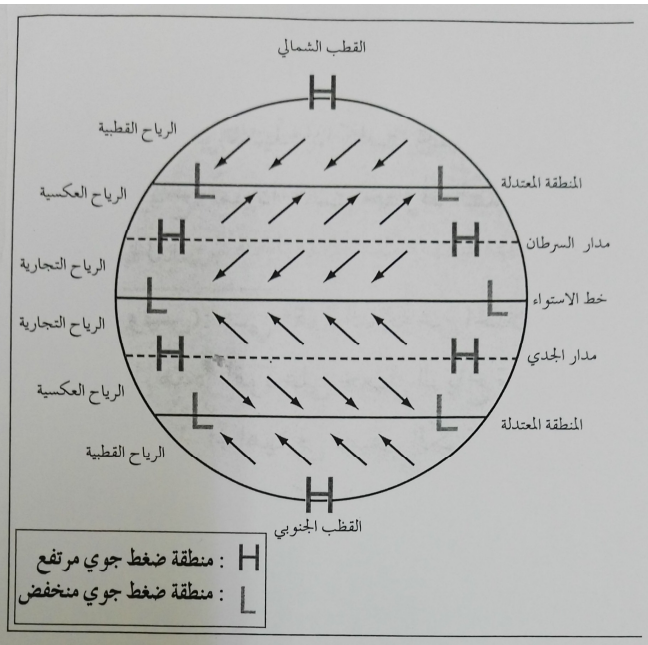

الشكل رقم (١-٦): أنواع الرياح الدائمة.

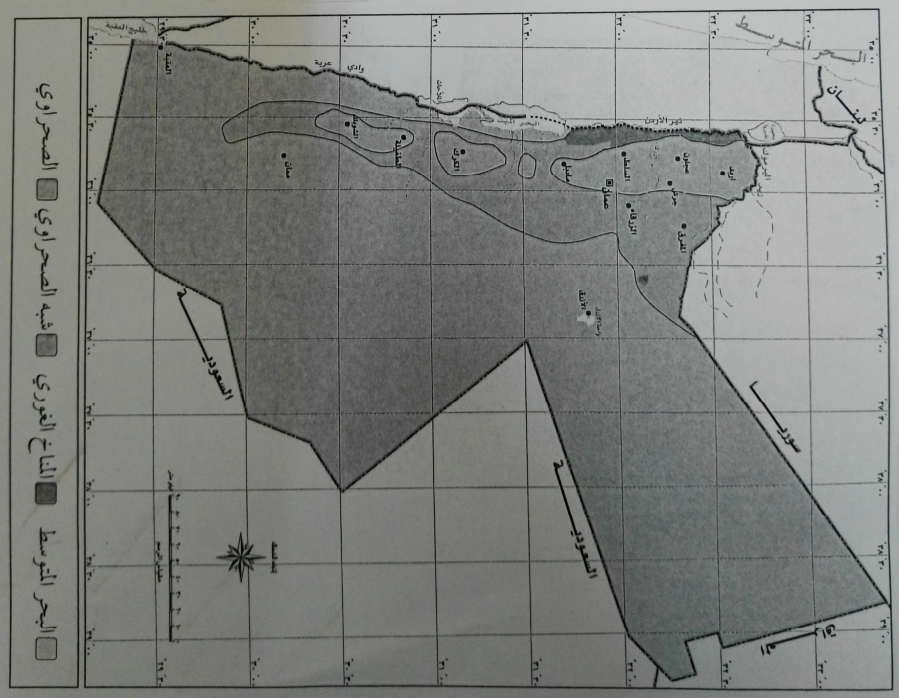

الشكل رقم (١-٢٦) الأقاليم المناخية في الأردن.

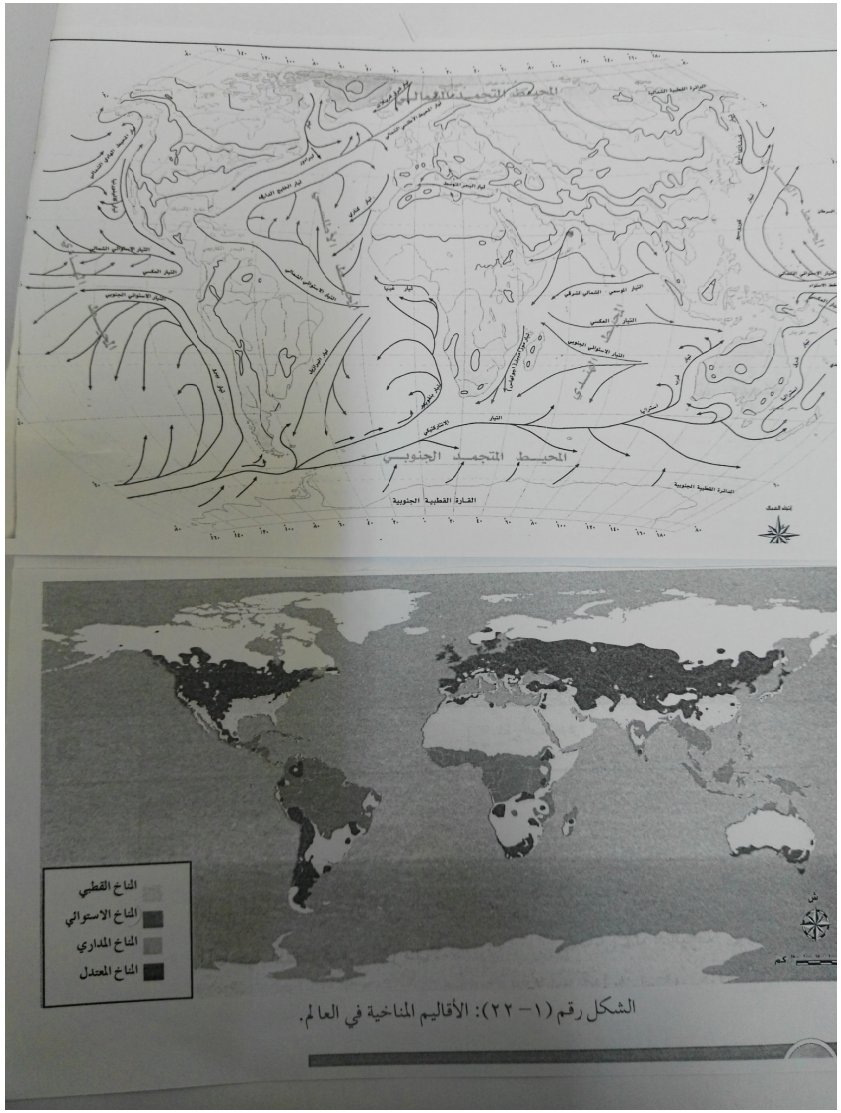
المحيط المتجمد الجنوبي
القارة القطبية الجنوبية
الدائرة القطبية الجنوبية
التيار الاستوائي الجنوبي
التيار العكسي
التيار الموسمي الشمالي الشرقي
التيار الموسمي الجنوبي
التيار الاستوائي الشمالي
التيار الاستوائ