# المُبدع

## في الحاسوب

## لـؤي أبـو لبـدة

0795421335 -- 0785508870

أسئلة شاملة على الكتاب كاملا منوعة موضوعة على اسس دراسية منهجية بعناية و اهتمام بعد تحليل دقيق لمحتوى المادة الدراسية يراعي جميع المستويات التعليمية و مساعد للطلبة في الحصول على العلامة الكاملة

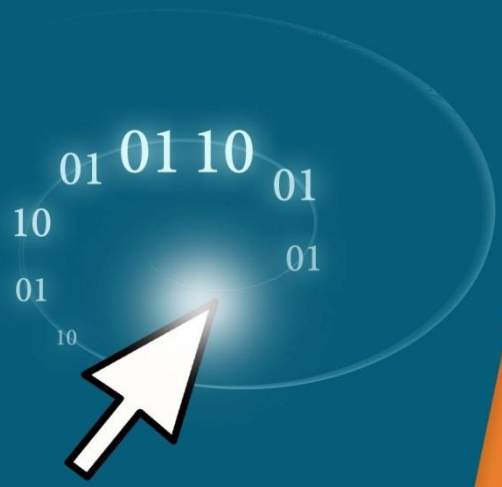

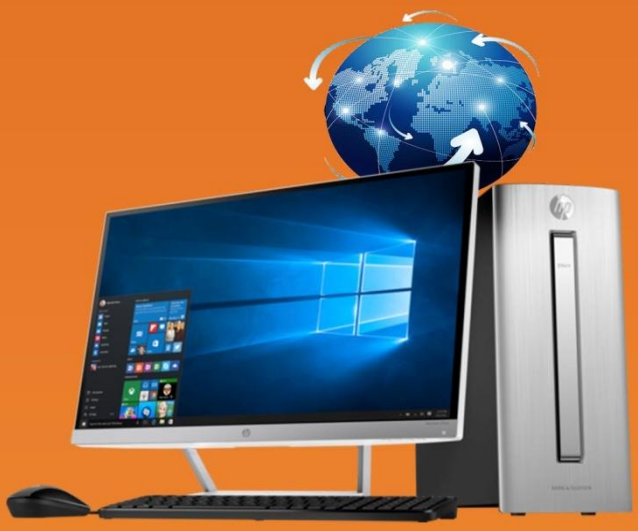


لؤي احمد ابو لبده

0785508870 -- 0795421335

لـؤي أبو لبده
0785508870 - 0795421335

## سـؤال 1 : اختر الاجابة الصحيحة لكل مما يلي

1. عند تنفيذ التعبير Print 10 = 10 Mod 2 فان الناتج الظاهر على شاشة المخرجات :
ا ) TRUE ب ) FALSE ج ) -1 د ) 0

2. اي من الاتي يعتبر مثالاً على مجموعة الرموز الخاصة ؟
أ) "HGJIR" ب ) -5 ج ) &^%$#@ د ) FH7823$^*&

3. اي من الاتي يعد تعبيراً صحيحاً في لغة كويك بيسك
ا ) V( A – 3 ب ) C > 9B ج ) (2F) * B د ) S + F = C

4. ناتج التعبير الحسابي 4*2 – 11+5 \ 2^4 حسب لغة كويك بيسك هو
أ ) -7 ب ) 7 ج ) 6 د ) -4

5. و احد من الأمثلة التالية يعد ثابتاً رمزياً في لغة كويك بيسك
أ ) " A – 25" ب ) -87 ج ) NAME$ د ) Name

6. تعد "LET" في لغة كويك بيسك بهذا الشكل
أ ) ثابتاً رمزياً ب )كلمة محجوزة ج ) جملة تعيين د ) اقتران مكتبي

7. عند تنفيذ التعبير الحسابي ( 5 / 2 ^ ( A – B * 2 ) ) فان العملية الحسابية التي يتم تنفيذها أولا هي :
ا ) الاقواس ب ) الطرح ج ) الاس د ) الضرب

8. عند تنفيذ الجملة INPUT X , YZ يجب ادخال القيم في شاشة المخرجات على النحو التالي :
ا ) 20 15 ? ب ) 15 , 20 ? ج ) 20 ; 15 ? د ) 15, 20 , 30 ?

9. احد المفاتيح التالية يستخدم لتنفيذ البرامج في لغة كويك بيسك
أ) SHIFT ب )ALT ج ) F5 د )CTRL

10. احد الخيارات يمثل تنفيذ الجملة PRINT 5 ; 2 , 3
أ) 3 2 5 ب ) 3 2 5 ج ) 3 2 5 د ) 5 2 3

11. احدى الجمل التالية صحيحة في لغة كويك بيسك
أ) PRINT 10 ^ 2 ب ) PRINT rem /10 ج ) PRINT /10 د ) PRINT print

12. ان ناتج تنفيذ الجملة التالية Print "1+2" ; "3" كما شيظهر على شاشة المخرجات :
أ) 3 1+2 ب) 33 ج) 1+2;3 د) 1+23

13. احد الآتية يعد تعبيراً حسابياً مقبولاً في لغة كويك بيسك
أ ) A – 3 (A + B ) ^ 3 / 10 ب ) A = 10 + B
ج ) S^(A +B-2^C)/A د ) X + Y ÷ G + 110

14. احدى الادخالات التالية مقبول لادخال قيم للجملة Input Name$ , M1 , M2 :
أ ) ? reme , 98 , 90 ب ) ? reme ; 98 ; 90
ج ) ? " reme " ,"98","90" د ) ? 98 , 90 , reme

15. تتكون مجموعة رموز لغة كويك بيسك من
أ ) الثوابت , المتغيرات ، الارقام , الحروف ب ) الارقام ، , الثوابت , التعابير
ج )الرموز الخاصة ، الارقام , الحروف د ) المتغيرات, الرموز الخاصة ، الارقام , الحروف

16. تعرف الرموز الخاصة في لغة بيسك انها
أ) مجموعة من الحروف و الارقام فقط
ب ) رموز العمليات الحسابية و المنطقية
ج ) كل رمز عدا حروف اللغة الانجليزية و أرقامها
د ) الأرقام من 9 - 0

17. يعتبر الامتداد BAS امتداد لـ :
أ ) ملف تشغيل برمجية كويك بيسك
ب ) ملف برنامج معالج النصوص
ج ) برنامج مكتوب بلغة كويك بيسك
د ) برنامج مكتوب بلغة البرمجة C++

18. تعمل جملة CLS على
أ ) الغاء البرنامج
ب ) مسح جمل البرنامج التي تقع قبلها
ج ) مسح شاشة المخرجات
د ) حذف قيم البرنامج

19. لإدخال اسم الطالب و علامتي مبحث الحاسوب و الرياضيات في شاشة المخرجات على النحو التالي :
أ ) ? TALA , 98 , 90
ب ) ? TALA ; 98 ; 90
ج ) ? "TALA" ,"98","90"
د ) ? 98 , 90 , TALA

20. احدى الجمل التالية مكتوبة بشكل خاطئ :
ا ) PRINT R , R + 1
ب ) PRINT "JORDAN"
ج ) PRINT R = R+1
د ) PRINT A+B)

```
A$ = "HELLO"
B$ = "**"
PRINT A$; B$
```

21. ناتج تنفيذ البرنامج
ا ) HELLO**
ب ) **HELLO
ج ) ** HELLO
د ) hello**

22. ناتج الجملة التالية PRINT FIX ( -3.6) , CINT ( -3.6 ) INT ( -3.6 ) على شاشة المخرجات
أ ) -3 -4 -4
ب) 3 4 3
ج ) -4 -4 -3
د ) -3 -4 3

23. تمثل شاشة المخرجات A 0 B$ احد المقاطع البرمجية التالية
أ) PRENT " A" , B , " B$ "
ب ) PRINT A , 0 , B$
ج ) PRINT " A" , B , " B$ "
د ) PRINT " A" , B , B$

24. احدى الجمل التالية خاطئة :
أ ) يمكن اضافة سطر جديد بين أسطر البرنامج
ب ) يشترط اعطاء الجمل أرقاما تسلسلية للبرنامج
ج ) يتم تنفيذ جمل البرنامج سطراً سطراً حتى يصل الى أول END
د ) يمكن نسخ الجمل أو قصها

مكتبة رم – اربد
المجمع الشمالي
027402552

سـؤال 2: ضع إشارة ( √ ) بجانب العبارة الصحيحة وإشارة ( × ) بجانب العبارة الخاطئة

| | | |
|---|---|---|
| .1 | يعتبر العدد 3 ثابت عددي ضمن الجملة التالية REM X = 3 | × |
| .2 | يعتبر المتغير LET7 = B متغيراً صحيحاً في لغة بيسك | × |
| .3 | يسمى النظام الثنائي بهذا الاسم لأنه يستخدم الرقم 2 بكثرة | × |
| .4 | تعتبر الجملة التالية " JORDAN " = REM جملة صحيحة في لغة بيسك | √ |
| .5 | تعتبر " ENTER NO" رسالة إعلام ضمن الجملة التالية PRINT "ENTER NO ", A | × |
| .6 | ترقيم جمل بيسك اختياري . | √ |
| .7 | عندما تكون الجملة "5" = F$ فإن ناتج تنفيذ الجملة PRINT F سيكون 5 على شاشة المخرجات | × |
| .8 | عند تنفيذ الجملة PRINT 7 / (A – A) فإن الناتج يكون 7 | × |
| .9 | اسم الملف التشغيلي لبرمجية QBASIC هو QBASIC.BAS | × |
| .10 | العبارة المنطقية المركبة هي أكثر من جملة خبرية بينها معاملات منطقية تحتمل الصواب فقط | × |
| .11 | التعبير المنطقي هي جملة خبرية تحتمل الصواب أو الخطأ | √ |
| .12 | تعتبر البوابة المنطقية الوحدة الأساسية في بناء الدوائر المنطقية | √ |
| .13 | رمز البوابة التالية هي رمز معامل النفي NOT | √ |
| .14 | يسمى البرنامج الذي يكتبه المبرمج بإحدى لغات البرمجة و يكون بلغة قريبة من لغة الانسان , برنامج هدف | × |
| .15 | من خصائص الخوارزميات انها لا تستطيع و صف الحل بشكل واضح ومحدد | × |
| .16 | اسم الكتاب الذي وضح فيه الخوارزمي علم الخوارزميات و علم الجبر هو كتاب الجبر و المقابلة | √ |
| .17 | تعد الخوارزمية اكثر وضوحاً من خريطة سير العمليات | × |
| .18 | يقوم المترجم بترجمة البرنامج المكتوب بلغة الآلة الى إحدى لغات البرمجة عالية المستوى لكي يستطيع الحاسوب فهم البرنامج المكتوب | √ |
| .19 | الفائدة و الهدف من التوثيق هو سهولة تعديل الحل في المستقبل و الرجوع اليه بسهولة | √ |
| .20 | رمز البوابة التالية هي رمز بوابة المعامل المنطقي أو (OR) | × |
| .21 | تعتبر البوابة المنطقية التالية صحيحة ضمن البوابات المنطقية | × |
| .22 | يستخدم نظام العد الثنائي في الحاسوب بدلا من أي نظام عد آخر لأنه يعتمد على عددين فقط و هما 0 و 1 و يسهل تمثيلهما للحاسب عن طريق الكهرباء | √ |
| .23 | يعتبر المتغير " B$" متغيراً رمزياً صحيحاً في لغة بيسك | × |
| .24 | CLS$ متغير رمزي مقبول في لغة كويك بيسك | √ |
| .25 | ABC$ يعتبر ثابت رمزي مقبول في لغة كويك بيسك | × |
| .26 | Let $ = "k" هي جملة صحيحة في لغة كويك بيسك | × |
| .27 | عند تنفيذ PRINT A / A فإن الناتج هو 1 | × |
| .28 | تنفيذ الجملة "5" + "8" PRINT يكافئ ناتج تنفيذ الجملة PRINT "8" ; "5" | √ |
| .29 | لا يجوز أن يزيد عدد جمل برنامج بيسك عن 40 سطراً . | × |
| .30 | جملة CLS تعني مسح الذاكرة و حذف القيم | × |
| .31 | تستخدم جملة العنونة في جملة الطباعة Print لإظهار عناوين الحقول بشكل مناسب وتوضيح المخرجات | √ |
| .32 | ان كانت A = T و B = F و C = F سيكون ناتج التعبير المنطقي ( A AND B OR C ) هو صواب | × |
| .33 | ان ناتج تنفيذ التعبير 16 ^ 1 /2 – 5 Mod 3 هو 2 | × |
| .34 | مخطط سير العمليات تمثل وصفاً تصويرياً لخطوات الخوارزمية وتكون أكثر وضوحاً. ويسهل تتبعه | √ |

**السـؤال الثالث :**

أ ) أكمل الجدول التالي

| النظام العشري | النظام الثنائي |
|---|---|
| 13 | 1101..... |
| 27..... | 11011 |
| 33..... | 100001 |
| 11 | 1011..... |

ب ) أكمل العد التسلسلي التالي

| | | | |
|---|---|---|---|
| 1011 | | | |

الحل

| | | | |
|---|---|---|---|
| 1011 | 1100 | 1101 | 1110 |

ج ) استخدم طريقة جمع الأوزان لتحويل العدد ( 74 ) $_{10}$ إلى النظام الثنائي

الحل

| 1 | 2 | 4 | 8 | 16 | 32 | 64 | 128 | .... |
|---|---|---|---|---|---|---|---|---|
| 0 | 1 | 0 | 1 | 0 | 0 | 1 | 0 | |

$(74)_{10} = (01001010)_2$

د ) استخدم طريقة جمع الأوزان لتحويل العدد ( 01101 ) $_2$ إلى النظام العشري

الحل

| 1 | 2 | 4 | 8 | 16 | 32 | 64 | 128 | .... |
|---|---|---|---|---|---|---|---|---|
| 1 | 0 | 1 | 1 | 0 | | | | |

$(01101)_2 = (13)_{10}$

هـ ) اكتب كلمة JOR بنظام ASCII للتشفير و طريقة يفهمها الحاسوب مستعيناً بالجدول التالي

| ASCII | عشري | ASCII | عشري | ASCII | عشري |
|---|---|---|---|---|---|
| J | 74 | M | 77 | O | 79 |
| Y | 89 | L | 76 | R | 82 |

الحل

J = 74
O = 79
R = 82

74 هي 01001010
79 هي 01001111
82 هي 01010010

01001010 01001111 01010010

مكتبة رم – اربد
المجمع الشمالي
027402552

**السـؤال الرابع :**

أ ) أكمل الجدول التالي بما يناسبه في الفراغات

| NOT B OR C | A OR B | B AND C | NOT A | العبارة C | العبارة B | العبارة A |
|---|---|---|---|---|---|---|
| 1 | 1 | 0 | 0 | 1 | 0 | 1 |
| 1 | 0 | 0 | 1 | 0 | 0 | 0 |
| 1 | 1 | 1 | 1 | 1 | 1 | 0 |

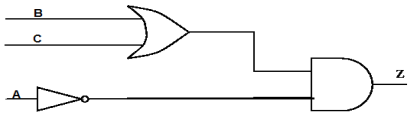

ب ) مثل العبارة ( أرسم البوابة المنطقية) التالية

Z = NOT A AND ( B OR C )

الحل

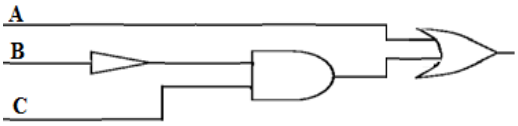

A OR NOT B AND C

الحل

A OR B OR C

الحل

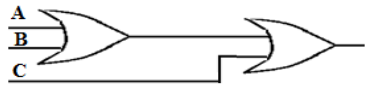


ج ) اكتب العبارة المنطقية المناسبة للبوابات التالية

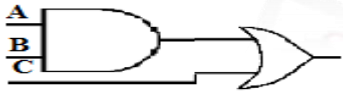


الحل

A AND B OR C
او
C OR A AND B

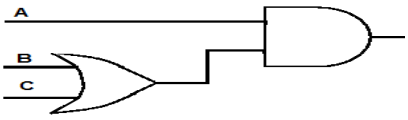


الحل

العبارة هي( A AND ( B OR C
A AND ( B OR C )(حل اخر)
A AND ( C OR B )(حل اخر)

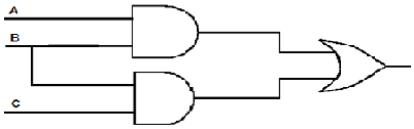


الحل

( A AND B ) OR ( B AND C)

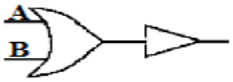


الحل

NOT ( A OR B )

د ) اكتب قواعد أولوية حل التعابير المنطقية بالترتيب

الحل

1. الأقواس و نبدأ بالأقواس الداخلية
2. معامل النفي **NOT**
3. معامل الربط **AND**
4. معامل الربط **OR**
5. اذا تساوت الاولويات نبدأ من جهة اليسار

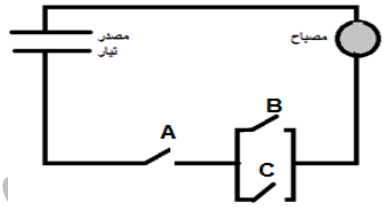

هـ ) اكتب العبارة المنطقية التي تمثلها الدائرة الكهربائية التالية

الحل

**A AND ( B OR C )**

و ) إذا كانت A=True، B=True ، C= False، فجد ناتج العبارة الآتية:

1) **NOT A OR C AND B**

**NOT T OR F AND T**
**F OR F AND T**
**F OR F**
**F**

2) **NOT A AND NOT C** — **F**

3) **A AND C OR NOT (A OR B)** — **F**

الحل

4) **B OR NOT A OR C** — **T**

## الســـؤال الخامس :

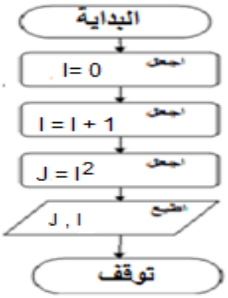

أ ) أكتب مخطط سير العمليات للخوارزمية التالية

1. ابدأ.
2. اجعل I=0.
3. اجعل I=I+1.
4. اجعل $J = I^2$ .
5. اطبع J, I.
6. توقف

الحل

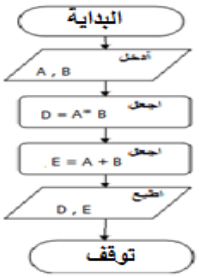

ب ) أرسم مخطط سير العمليات لإدخال عددين و من ثم اطبع حاصل مجموعهما و ضربهما

الحل

ج ) اكتب خوارزمية لإدخال ثلاث اعداد و من ثم حساب و طباعة متوسطها

1. البداية .
2. ادخل قيم الأعداد الثلاثة N1,N2,N3.
3. جد المجموع S للأعداد الثلاثة بالتعبير الحسابي S=N1+N2+N3.
4. جد المتوسط الحسابي Av بالتعبير الحسابي Av=S/3.
5. اطبع المتوسط الحسابي Av.
6. النهاية .

الحل

د ) أرسم مخطط سير العمليات لإيجاد ناتج المعادلة الحسابية التالية

$$Y = X^2 + X^3$$

الحل

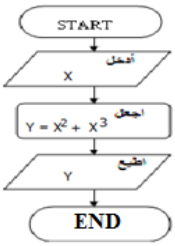


هـ ) أرسم مخطط سير العمليات لإدخال الدخل السنوي الاجمالي لموظف و من ثم اطبع مقدار الضريبة السنوية المترتبة على الموظف و التي تقدر (6% من الراتب السنوي )

الحل

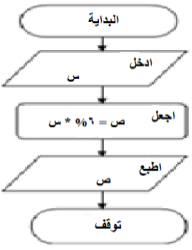


و ) ارسم مخطط سير العمليات لحساب و طباعة القيم المدخلة وطباعة قيمة كل من المتغيرات C, B, A في المعادلة الآتية:

$A = X^2 + 2y \ldots (1)$

$B = 2X - 3A \ldots (2)$

$C = A^2 + XB \ldots (3)$

الحل

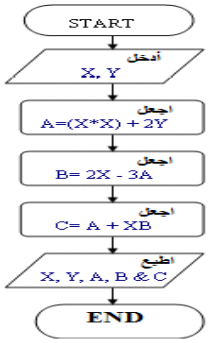

ز ) اكتب خوارزمية لإدخال درجة الحرارة المؤية ,ومن ثم تحويل درجة الحرارة المؤية الى فهرنهايت . علماً أن معادلة التحويل الى درجة الحرارة فهرنهايتية هي : F = (1.8 * C ) + 32

الحل

1. بداية .
2. ادخل قيمة درجة الحرارة C
3. اجعل قيمة F حسب القانون الاتي F = (1.8 * C ) + 32
4. اطبع قيمة F
5. توقف .

ز ) ادرس الخوارزمية التالية

1. ابدأ
2. اقرأ طول الضلع L و العرض W
3. اجعل المساحة(M1) حسب المعادلة M1 = L * W
4. اجعل المحيط (M2) حسب المعادلة M2 = 2 ( L + W )
5. اطبع قيمة العرض و المساحة و المحيط M1 , M2 , W
6. توقف

1) ماذا تسمى ( L , W , M1 , M2)
L , W هي مدخلات
M1 , M2 هي ناتج عملية المعالجة (متغيرات المخرجات المراد طباعة ناتجها )
2) كم عملية معالجة لديك
اثنتان
3) كم عدد نتائج الطباعة
ثلاث
4) لو تم التبديل بين الخطوة الثالثة و الرابعة ما هو التأثير على الناتج
لن يتغير الناتج لانهما عمليتان حسابيتان –معالجة- غير مرتبطان مع بعضهما (منفصلتان ) و كانت المخرجات لهما بعد ذلك
5) لو وضعت الخطوة الخامسة ( الطباعة ) بعد الخطوة الثانية ما ذا سيحدث
سيقوم بطباعة العرضW و يضع اصفار بدلا من الساحة و المحيط لأنه لم يحسب قيمتهما و لم يدخلها
6) ما ناتج تنفيذ الخوارزمية أن علمت أن W = 5 و L = 4
الناتج العرض هو 5
المساحة هي 20
المحيط هو 18

مكتبة رم – اربد
المجمع الشمالي
027402552

## الســــــــؤال السادس

أ)- اذا علمت أن D= 6 , C = 5 , B = 3 , A = 2 ما ناتج كل من التعابير التالية

الحل

| | |
|---|---|
| 1) A * C + (D - C) ^ A | 11 |
| 2) 6 MOD 50 + A * B | 12 |
| 3) B * C + ( C + 7 ) | 27 |
| 4) 0 / 3 -1 * C MOD 3 + 11 \33 | -2 |
| 5) 2 + 0 mod 9 +( A * C ^ A ) | 52 |
| 6) A * 4 ^ A \ 3 ^ A – C | -2 |

ب)-اكتب العبارات التالية بلغة بيسك:

| | | |
|---|---|---|
| $Ax^2+bX+C$ | $2B + 5^2 - 2C$ | $\frac{A^{2+C}-5B}{A}+3W$ |
| A * x ^ 2+b * X + C | 2 * B + 5^2- 2*C | (A^(2+C) – 5*B) /A+ 3*W |
| $X^2+\frac{A}{B}$ | $2A + 5B^2$ | $\frac{A-5B}{A+B}$ |
| X^2 + A / B | 2 * A + 5 * B ^ 2 | (A – 5*B) / (A+B) |
| $\frac{(N+8)-5X}{Y^2-6X^4}$ | $\frac{A^{2B}-5B}{A+B}$ | $3A+\sqrt{A+B}$ |
| ((N+8)-5*X)/(Y^2-6*X^4) | (A^(2*B) - 5*B) / (A+B) | 3*A + (A+B)^0.5 |

ج)-اذكر انواع كل من

الحل

1. الثوابت — 1- ثابت عددي 2- ثابت رمزي
2. التعابير — 1- تعبير حسابي 2- تعبير منطقي
3. المتغيرات — 1- متغير عددي 2- متغير رمزي

د)- اكتب عدد الفراغات الظاهرة بين النتائج عند تنفيذ كل جملة من جمل الكويك بيسك التالية

| | الجملة | عدد الفراغات |
|---|---|---|
| 1 | Print JORDAN , "JORDAN" | 12 |
| 2 | Print "ILOVEMYCOUNTRY" , 10 | 15 |
| 3 | Print "I LOVE MY COUNTRY" ; 10 | 1 |

ه)- مستخدما جملة طباعة واحدة و دون استخدام مسطرة المسافة اكتب جملة الطباعة التي أدت الى ظهور النتائج التالية على شاشة المخرجات ، علما أنه تم استخدام الرمز Δ للدلالة على الفراغ

الحل

| | شـــاشة النتائج | الحل - شـــاشة البرنامج |
|---|---|---|
| 1 | Δ2ΔΔ11Δ | Print 2 ; 11 |
| 2 | 33Δ20Δ | Print "33" ; 20 |
| 3 | -5ΔΔΔΔΔΔΔΔΔΔΔΔJOR | Print -5 , "JOR" |

## الســــــــؤال الادس

**أ)- أكتب العبارات التالية بجملة واحدة فقط مقبولة بلغة كويك بيسك . ودون استخدام CLS أو END .**

1. REM FAINAL
2. B = B + 2
3. R$ = " AAA "
4. PRINT A * B^ 2
5. PRINT , "EVAN"
6. INPUT A$ , B$ , C$
7. PRINT A ; B
8. END
9. CLS
10. PRINT (A +B +C + D ) / 4
11. PRINT (A +B +C + D ) \ 4
12. INPUT A$ , A , B , C
13. C$ = " JORDAN "
14. B = 70
15. B = A
16. PRINT
17. PRINT A$ , , , , , B
18. **PRINT A Mod 3**

الحل

1. سجل الملاحظة (FAINAL)
2. اضف العدد 2 للمتغير B
3. اسند النص "AAA" للمتغير R$
4. طباعة حاصل ضرب متغير عددي مع مربع متغير عددي اخر
5. طباعة النص "EVAN" في الحقل الثاني
6. ادخل ثلاث متغيرات رمزية
7. اطبع عددين في نفس الحقل
8. قم بانهاء البرنامج
9. امسح شاشة المخرجات
10. اطبع المتوسط (معدل) اربع اعداد
11. اطبع المتوسط **الصحيح** (معدل) اربع اعداد
12. ادخل اسم الطالب و علاماته في ثلاث مواد دراسية
13. عين القيمة و النص (JORDAN) للمتغير C$
14. عين القيمة 70 للمتغير B
15. اسند قيمة المتغير A للمتغير B
16. طباعة سطر فارغ
17. طباعة اسم الدولة و عدد سكانها **كل قيمة في سطر**
18. طباعة باق قسمة A على 3

**ب)- صحح الاخطاء التالية حسب المطلوب ( دون حذف او اضافة - حروف , ارقام ,رموز خاصة )**

| الخطأ | المطلوب | التصحيح |
|---|---|---|
| RO | معامل منطقي | OR |
| LIFE | اسم لائحة في بيسك | EDIT |
| NUR | اسم لائحة في بيسك | RUN |
| TRSAT | احد خيارات اللوائح | START |
| 5F | مفتاح لتنفيذ البرامج | F5 |
| NDE | جملة نهاية البرنامج | END IF |
| -2A | تعبير حسابي | A – 2 او 2 – A |
| RITRN | كلمة محجوزة | PRINT |
| DOM | معامل حسابي (عملية حسابية ) | MOD |
| TAL | مفتاح لتفعيل اللوائح | ALT |

**ج)- هناك 3 انواع من الاخطاء (لغوي , تنفيذي , منطقي ) قد يتعرض المبرمج الى أخطاء أثناء البرمجة , حدد نوع الخطأ الناتج عند تنفيذ كل جملة من الآتي**

الحل

1) PRINT 4 MOD 0 — تنفيذي
2) RIM BE HAPPY — لغوي
3) A$ = TALA — لغوي
4) INPUT A , 3 — لغوي
5) عند طباعة حاصل ضرب عددين نكتب PRINT A + B — منطقي

مكتبة رم – اربد
المجمع الشمالي
027402552

د)- اكتب مثالاً على كل من

1) متغير عددي
2) جملة ادخال
3) معامل حسابي ( عملية حسبية )
4) ثابت رمزي
5) جملة اختيارية
6) تعبير حسابي
7) متغير رمزي
8) جملة ملاحظة
9) جملة تعيين
10) جملة طباعة
11) ثابت عددي
12) خاصية ضم القيم الرمزية
13) جملة بها رسالة اعلام
14) جملة بها عنونة نتائج
15) كلمة محجوزة
16) جملة اخراج
17) جملة غير تنفيذية
18) رمز خاص

الحل

1) A
2) INPUT X
3) +
4) "JORDAN"
5) END
6) A + B – C
7) A$
8) Rem a
9) Let A = 5
10) Print 4877
11) 4877
12) "as" + "lo"
13) Input "num" ; a
14) Print " num" ; a
15) Cls
16) Print a
17) Rem b
18) ?

ه)- ادرس المقطع البرمجي التالي ثم استخرج منه

```
REM "JORDAN IS 1 "
INPUT "MUM ="; N2
M = 4
F$ = "AHMAD"
CLS
X = B + 5
PRINT "SOUL";X
END
```

| جملة ادخال | متغير عددي | جملة اختيارية | ثابت عددي |
|---|---|---|---|
| INPUT "MUM ="; N2 | N2 M B X | END | 4 5 |
| **جملة تعليق** | **متغير رمزي** | **عنونة نتائج** | **تعبير حسابي** |
| REM "JORDAN IS 1 " | F$ | "SOUL" | B +5 |
| **جملة تعيين** | **جملة اخراج** | **ثابت رمزي** | **رسالة اعلام** |
| M = 4<br>F$ = "AHMAD"<br>X = B + 5 | PRINT "SOUL";X | "AHMAD"<br>"MUM ="<br>"SOUL" | "MUM =" |

و)- ادرس المقطع البرمجي التالي ثم

```
REM A = 8
INPUT C
INPUT B
PRINT C MOD 2
END
CLS
Print C
```

1 . ما ناتج تنفيذ البرنامج اذا علمت أن القيم المدخلة هي C= 7 , B = 3 ؟

الحل 1

2 . أعد كتابة الجملة الثانية و الثالثة لتصبح في جملة واحدة

**INPUT C , B**

3. استخرج من البرنامج السابق ما يلي :

| | | | |
|---|---|---|---|
| ثابت عددي | 2 | جملة ملاحظة(توثيق) | REM A = 8 |
| متغير عددي | B | معامل حسابي | Mod |
| تعبير حسابي بسيط | C MOD 2 | كلمة محجوزة | Input |

4 . عدد الجمل التي ان تم خذفها لن تؤثر على شاشة المخرجات

4 جمل و هي INPUT B REM A = 8 CLS Print C

1. ما ناتج تنفيذ البرنامج اذا علمت أن القيم المدخلة هي A = 452 C = 54

```
INPUT A
INPUT C
REM B = 3
A = 6
PRINT A$ , A^2 ;
PRINT "A"
```

| |
|---|
| 36 A |

2 . أعد كتابة جمل الطباعة لتصبح في جملة واحدة

PRINT A$ , A^2 ; "A"

3 . استخرج من البرنامج السابق ما يلي :

| | | | |
|---|---|---|---|
| ثابت عددي | 2 | ثابت رمزي | "A" |
| متغير رمزي | A$ | نص ملاحظة | B = 3 |
| تعبير حسابي | A^2 | الجمل التي لن تنفذ في هذا البرنامج | REM B = 3<br>CLS |

ز)- أعد كتابة المقاطع الاتية بحسب المطلوب بجانب كل منها بشرط ان لا تتغير نتيجتها

| | | | |
|---|---|---|---|
| 1. | B = 5<br>PRINT A +B<br>END | اعد كتابة البرنامج بجملة واحدة فقط و تعطي نفس النتائج | PRINT A +5 |
| 2. | A = 2<br>B = 5<br>PRINT B<br>PRINT A +5 | اعد كتابة البرنامج بجملة واحدة فقط و تعطي نفس النتائج | PRINT 5 ,,,,, 2+5<br>أو (بديل)<br>PRINT 5 ,,,,, 7 |
| 3. | PRINT "The City"<br>INPUT A$ , B$ , C$ | اعد كتابة البرنامج بجملة واحدة فقط و تعطي نفس المعنى | INPUT "The City" ; A$ , B$ , C$ |
| 4. | Input " Enter Mark " ; A | دون استخدام الاعلام | Print "Enter Mark"<br>Input A |
| 5. | PRINT A ,<br>PRINT N+2 ;<br>PRINT 8 | اعد كتابة البرنامج بجملة واحدة فقط و تعطي نفس المعنى | PRINT A , N+2 ; 8 |
| 6. | Print A<br>Print B | باستخدام جملة طباعة واحدة | Print A , , , , , B |
| 7. | PRINT "21" ; "ADAM" | استخدام معامل حسابي و يعطي نفس النتائج | PRINT "21" + "ADAN" |

## الســــــــــؤال السابع

أ)- قم بتصحيح الاخطاء الواردة في المقاطع البرمجية التالية ان وجدت

| الرقم | الجملة | صحيحة / غير صحيحة | التصحيح |
|---|---|---|---|
| 1. | CLC | غير صحيحة | CLS |
| 2. | PRENT A , B | غير صحيحة | PRINT A , B |
| 3. | INPUT A ; B | غير صحيحة | INPUT A , B |
| 4. | LIT A = 5 | غير صحيحة | LET A = 5 |
| 5. | F = "5" | غير صحيحة | F$ = "5" F = 5 |
| 6. | PRINT A$ * B$ | غير صحيحة | PRINT A$ + B$ |
| 7. | N = A + REM | غير صحيحة | N = A + RE |
| 8. | REM PRINT | صحيحة | |
| 9. | REM PREEENT | صحيحة | |
| 10. | REM = 5 | صحيحة | |
| 11. | END = A + 4 | غير صحيحة | END |
| 12. | INPOT A , B | غير صحيحة | INPUT A , B |
| 13. | INPOT A , B+3 | غير صحيحة | INPUT A , B |
| 14. | PRINT REM | غير صحيحة | PRINT "REM" PRINT REM$ |
| 15. | A= B + "5" | غير صحيحة | A= B + 5 |
| 16. | A$ = AHMAD | غير صحيحة | A$ = "AHMAD" |
| 17. | 18 = A | غير صحيحة | A = 18 |
| 18. | PRINT A B | غير صحيحة | PRINT A ; B PRINT A , B |
| 19. | PRINT "A , 6 | غير صحيحة | PRINT "A" , 6 PRINT A , 6 |
| 20. | PRINT REM | غير صحيحة | PRINT RM |
| 21. | Input A , B , | غير صحيحة | Input A , B |
| 22. | ABC$ = "AB" – "CD" | غير صحيحة | ABC$ = "AB" + "CD" |
| 23. | Input Enter Num ; A | غير صحيحة | Input **"Enter Num"** ; A |
| 24. | Input A ; B ; "C" | غير صحيحة | Input A , B , **C** |
| 25. | Name$ = **Jordan** | غير صحيحة | NAME$ = **"Jordan"** |

عند تصحيح الأخطاء حاول أن تتذكر كافة الاحتمالات التي تجعل العبارة صحيحة انتبه للمطلوب من السؤال بدقة و حذر لأنه قد يطلب منك التصحيح دون إضافة أو دون حذف..... الخ أما إن كان السؤال صحح الخطأ و لم يذكر شروط في السؤال عندها تكون أي إجابة صحيحة يكتبها الطالب تعتبر صحيحة

ب)- بين سبب الأخطاء في كل جملة من جمل كويك بيسك الاتية

| | الجملة | سبب الخطأ |
|---|---|---|
| 1 | INPUT | عدم احتواء جملة الادخال على متغير |
| 3 | Let A = B + "C" | عدم تطابق نوعية القيم و تجانسها - المتغير العددي لا يقبل ثوابت رمزي |
| 4 | CLS = 20 | لا يجوز أن يكون اسم المتغير العددي CLSاحد الكلمات المحجوزة |
| 5 | Let 10 = 3+ 8 | خالف الصيغة العامة لجملة التعيين - ما قبل المساواة كان ثابت و يجب ان يكون متغير |
| 6 | Print 15 / ( B - b ) | لا يجوز القسمة على صفر |
| 7 | Let Rem = 7 | اسم المتغير العددي Rem غير مقبول لانه كلمة محجوزة |

## الســـؤال الثامن

اكتب برنامج بلغة بيسك لإدخال ثلاث قيم و طباعتها على عكس ادخالها

```
INPUT A ,B , C
PRINT C , B , A
```

اكتب برنامج بلغة بيسك لإدخال اسماء ثلاث طلاب و معدلاتهم في جملة واحدة و طباعة اسم و معدل كل طالب في سطر

```
INPUT A$,B$,C$,A,B,C
PRINT  A$ ,A
PRINT  B$ ,B
PRINT  C$ ,C
```

اكتب برنامج بلغة بيسك لإدخال قيمتين و من ثم بدل قيمتيهما, و اطبع القيم بعد التبديل

```
INPUT A,B
C = A
A = B
B = C
PRINT A , B
```

اكتب برنامج بلغة بيسك لحساب و طباعة مساحة الدائرة إذا علمت أن
مساحة الدائرة = π نق²

```
INPUT A
X = 3.14 * A^2
PRINT X
```

```
INPUT A
P = 3.14
X = P*A^2
PRINT X
```

اكتب برنامج بلغة بيسك لحساب و طباعة مساحة المربع ومحيطه إذا علمت أن
مساحة المربع = الطول²
محيط المرب ع = 4× الطول

```
INPUT A
AREA = A^2
R = 4*A
PRINT AREA , R
```

أكتب برنامج لحساب وطباعة ميل الخط المستقيم الذي يمر بالنقطتين (X2,Y2),(X1,Y1) إذا علمت أن ميل الخط المستقيم

$$S = \frac{Y2 - Y1}{X2 - X1}$$

```
INPUT X1,Y1
INPUT X2,Y2
S =(Y2-Y1)/ (X2-X1)
PRINT S
```

أكتب برنامج لحساب وطباعة المسافة بين النقطتين (X2,Y2),(X1,Y1) إذا علمت أن المسافة بين النقطتين

$$D = \sqrt{(X1 - X2)^2 + (Y1 - Y2)^2}$$

```
IINPUT  X1,X2 ,Y1 , Y2
D =((X1-X2)^2+(Y1-Y2)^2))^0.5
PRINT  D
```

أكتب برنامج لحساب وطباعة المسافة بين النقطتين (X2,Y2),(X1,Y1) إذا علمت أن المسافة بين النقطتين

$D = \sqrt{(X1 - X2)^2 + (Y1 - Y2)^2}$

علماً أن (X2 = 3 , X1 = 5 , Y1= 7, Y2 = -4)

```
X1 = 5
X2 = 3
Y1 = 7
Y2 = -4
D =((X1-X2)^2+(Y1-Y2)^2))^0.5
PRINT  D
```

اكتب برنامج بلغة بيسك لحساب وطباعة حجم مكعب ومساحته الكلية إذا علمت طول ضلعه ، علما بأن :
حجم المكعب = طول الضلع × طول الضلع × طول الضلع
مساحة الوجه الواحد = طول الضلع × طول الضلع
مساحة المكعب الكلية = مساحة الوجه الواحد × 6

```
INPUT A
M =A * A * A
S= A * A
L = 6 * AF
PRINT M , L
```

أكتب برنامج بلغة بيسك لحساب و طباعة مساحة مستطيل (X) و محيطه(H) اذا علمت أن م = الطول x العرض
ح = 2 * الطول + 2* العرض

```
INPUT A , B
X = A * B
H = 2 * A  +  2 * B
PRINT X
```

أكتب برنامج بلغة بيسك لحساب و طباعة مساحة مثلث(X) علماً ان مساحة المثلث = نصف القاعدة(B) * الارتفاع(L)

```
INPUT L , B
X =  L * B
PRINT X
```

اكتب برنامج بلغة بيسك لإدخال مبلغ معين من المال(X) لحساب و طباعة مقدار الزكاة( Z) على ذلك المبلغ , ان علمت أن الزكاة = 2.5% من المبلغ

```
INPUT X
Z = 2.5 /100 * X
PRINT Z
END
```

أكتب برنامج لقراءة و إدخال الدخل السنوي لموظف و طباعة ضريبة الدخل المقدرة بنسبة 16% من الراتب السنوي

```
INPUT  A
 T = 0.16 * A
PRINT T
END
```

اكتب برنامج بلغة بيسك يقوم على إيجاد و طباعة قيمة M في المعادلة التالية . $(X + A)^{(A+3)}$

```
INPUT X , A
M = ( X + A)  ^  (A + 3)
PRINT M
END
```

أكتب برنامج بلغة بيسك لحساب و طباعة المتوسط الحسابي الصحيح لثلاث اعداد

```
INPUT A,B,C
F = (A + B +C ) \ 3
PRINT F
END
```

اكتب برنامج بلغة بيسك لإدخال عددين و من ثم اطبع حاصل مجموعهما و ضربهما

```
INPUT A,B
F =  A + B
R =  A * B
PRINT F , R
```

اكتب برنامج بلغة بيسك و طباعة قيمة X

$$X = \frac{-B \pm \sqrt{(B^2 - 4 * A * C}}{2A}$$

```
INPUT A,B,C
X1 = (- B+(B^2-4*A*C))/(2*A)
X1 = (- B-(B^2-4*A*C))/(2*A)
PRINT X1 , X2
```

اكتب برنامج بلغة بيسك لإدخال عدد و من ثم اطبع باقي قسمته على العدد 7

```
INPUT A
PRINT A MOD 7
```

مكتبة رم – اربد
المجمع الشمالي
027402552

ب ) ما ناتج تنفيذ المقاطع البرمجية التالية

```
A = 8
CLS
REM  B = 6
B = B + 3
PRINT A \ B
END
CLS
```

2

```
X = 2
Y = 4
X = 3*Y
Y = 2+X
PRINT X , Y
CLS
PRINT X + Y
END
```

26

```
REM X = 4
PRINT "THE NUM " ,
PRINT X
END
```

THE NUM 0

```
A$ = "I"
B$ = " LOVE "
C$ = "JORDAN"
PRINT "B$" ; "JOARDAN"
```

B$JORDAN

```
A = 2
PRINT A + 2
END
PRINT A$ + 3
```

لن ينفذ بسبب وجود خطأ

```
A = 2
B = 4
PRINT AB , "AB"
```

0 AB

```
A = 5
B = 4
F = A + B
PRINT  F
REM CLS
```

9

```
A = 2
B = 3
M = A + B
PRINT "M"
END
```

M

```
A = 2
B = 3
PRINT "M"
END
PRENT  X
```

لن ينفذ بسبب وجود خطأ

```
A = 2
B = 3
PRINT A > B
PRINT B > A
END
```

0
-1

```
A = 2
PRINT A$ ; "A",  B , A
```

A 0 2

```
A = 2
B = 4
REM   A= AB , "AB"
```

شاشة فارغة

```
X = 4
PRINT  ,  ; ; 002  ; ; ;
PRINT   "CLS"
```

2 CLS

```
A$ = C
PRINT A$
PRINT 4
```

لن ينفذ بسبب وجود خطأ

```
A$ = "BB"
B$ = " A , 5 ; B"
PRINT A$ +M$+B$
PRINT  ; ;  , a$
```

BBA , 5 ; B
BB

```
A = 7
REMA  =  5
PRINT A , a
PRINT REMA
```

7 7
5

```
B = 3
PRINT  A +5 ,
A = 2
REM   CLS
PRINT  "B"
```

5 B

```
B = 3
CLS
PRINT  B ^ 2 ,
REM  A = 2
PRINT  A$; A
```

9 0

## أنظمة العد

**لماذا يستخدم النظام الثنائي للتعبير في البوابات المنطقية ؟**

بسبب سهولة تطبيقه في الدوائر الكهربائية، و التي تكون عادة إما مفتوحة أو مغلقة وذلك عن طريق التمييز بين عمليتين فيزيائيتين تحدثان داخل الكمبيوتر هما توصيل التيار بشكل مستمر أي الدائرة المغلقة ( 1 ) وقطع التيار أي الدائرة المفتوحة ( 0 )

**قارن بين النظام العددي الثنائي و العشري من حيث الرموز و الاساس**

| | النظام الثنائي | النظام العشري |
|---|---|---|
| الرموز | 1 0 | 9 8 7 6 5 4 3 2 1 0 |
| الاساس | 2 | 10 |

**فلسفة المنازل :**

تعني قيمة كل رقم تعتمد على المنزلة التي يقع بها

**المتغير المنطقي**

هو المقدار الذي يصف الحالة الخبرية و النظرية بأنها صائبة ( 1 ) أو خاطئة ( 0 )

**لماذا سمي النظام الثنائي بهذا الاسم**

لأنه يتكون من رمزين و هما ( 0 , 1 ) و أساس النظام يكون الرقم ( 2 )

**لماذا سمي النظام العشري بهذا الاسم**

لأنه يتكون من عشرة رموز و هي ( 0 , 1 , 2 , 3 , 4 , 5 , 6 , 7 , 8 , 9 ) و أساس النظام يكون الرقم ( 10 )

**التمثيل الداخلي للمعلومات (نظام التشفير الثنائي) :**

التعبير عن الرموز المختلفة و ذلك بتخصيص عدد ثنائي مكون من 8 منازل لكل رمز مستخدم .

**العبارة المنطقية المركبة**

هي أكثر من جملة خبرية بينها معاملات منطقية تحتمل الصواب أو الخطأ

**معامل AND:** هو معامل منطقي يعطي ناتجا صوابا إذا كان ناتج كل من التعبيرين المنطقيين البسيطين صوابا ويعطي ناتجا خطأً إذا كان ناتج كلا التعبيرين المنطقيين البسيطين أو احدهما خطأ.

**معامل OR:** هو معامل منطقي يعطي ناتجا صوابا إذا كان ناتج أحد التعبيرين المنطقيين البسيطين أو كلاهما صوابا ويعطي ناتجا خطأً إذا كان ناتج كلا التعبيرين المنطقيين البسيطين خطأ.

**اكتب اسم البوابة المنطقية التي ينطبق عليها الوصف المحدد**

| | | |
|---|---|---|
| .1 | ( ) الجواب صحيح فقط عندما تكون كل المدخلات صحيحة | And |
| .2 | ( ) الجواب صحيح عندما يكون احد المدخلات صحيحة | Or |
| .3 | ( ) الجواب خطأ عندما يكون احد المدخلات خطأ | And |
| .4 | ( ) الجواب خطأ فقط عندما تكون كل المدخلات خطأ | Or |
| .5 | ( ) الجواب عكس المدخل | Not |

الحل

## الخوارزميات

**تعد تحديد المشكلة و تحليلها من خطوات معالجة المشكلة و هناك خطوات اخرى للحل , اذكر اربعة منها بالترتيب**

1) برمجة الحل خطياً (كتابة الخوارزمية)
2) برمجة الحل باستخدام إحدى لغات البرمجة
3) تجربة البرنامج وتنفيذه
4) توثيق البرامج

**في أي مرحلة من خطوات حل المشكلة يمكن انجاز المهام التالية**

1) فهم المسألة
2) تصنيف المدخلات و المخرجات و المعالجة
3) اخذ عينات اختبارية للحل
4) وصف كتابي لخطوات الحل
5) دعم الحل بالوثائق والمستندات والرسوم الإيضاحية
6) العمل على مخطط سير العمليات
7) كتابة خطوات واضحة متسلسلة لطريقة الحل

الحل

1) تحديد المشكلة
2) تحليل المشكلة
3) تجربة البرنامج وتنفيذه
4) توثيق البرامج
5) توثيق البرامج
6) برمجة الحل خطياً (كتابة الخوارزمية)
7) برمجة الحل خطياً (كتابة الخوارزمية)

**ما الفرق بين البرنامج المصدري و الهدف**

- البرنامج المصدري : ذلك البرنامج الذي يكتبه المبرمج بإحدى لغات البرمجة عالية المستوى
- الهدف : البرنامج الذي ينتج من عملية الترجمة و هو البرنامج الذي يفهمه الحاسوب و يقوم الحاسوب بتنفيذ خطواته

**عند تحليل المسألة يمكن تحليلها حسب العناصر الآتية :**

1) المدخلات (البيانات أو المعلومات) وتحديد نوعها .
2) طبيعة المخرجات (النتائج) وتنظيم كتابتها .
3) طرق الحل المناسبة بما يتلائم مع الحاسوب، وفي ضوء ذلك يتم اختيار الحل الأفضل .

**توثيق المسألة**

التوثيق هو وصف كتابي لخطوات الحل، وطريقة تنفيذ البرنامج وأهدافه وأجزائه وإجراءات تشغيله،مدعوماً بالوثائق والمستندات والرسوم الإيضاحية، وتأتي هذه المرحلة بعد الانتهاء من تنفيذ البرنامج وتصحيح الأخطاء، وحيث يكون من الضروري توثيق طريقة الحل والبرنامج الذي تم تنفيذه، ولكي يتسنى تطويره في المستقبل

**الخوارزمية**

هي عبارة عن مجموعة من الخطوات المتسلسلة التي تصف بصورة مضبوطة وبدون أي غموض جميع الخطوات الرياضية والمنطقية اللازمة لحل مسألة ما.

**مخطط سير العمليات**

هي تمثل وصفاً تصويرياً لخطوات الخوارزمية بالرسم تكون أكثر وضوحاً. وخريطة سير العمليات تقوم مقام الخوارزمية ويمكن بواسطتها ملاحظة تتبع التسلسل المنطقي لحل المسألة بكل سهولة،

**ما هي التساؤلات التي يمكن الاجابة عليها عند تحديد المشكلة**

- هل هي مشكلة فعلاً؟
- ما هي المشكلة؟
- ما هو المطلوب؟

**ما هي العناصر التي يمكن تحليل المشكلة حسبها**

- المدخلات (البيانات أو المعلومات) وتحديد نوعها .
- طبيعة المخرجات (النتائج) وتنظيم كتابتها .
- طرق الحل المناسبة بما يتلائم مع الحاسوب، وفي ضوء ذلك يتم اختيار الحل الأفضل .

**عدد خصائص الخوارزميات**

- وصف خطوات الحل بشكل واضح و محدد
- عدم اعتماد الخوارزمية على أسلوب معين في المعالجة
- إمكانية استخدام الخوارزمية نفسها لحل جميع المشاكل المتشابهة
- سهولة فهم خطوات حل المشكلة و استيعابها
- إمكانية اكتشاف الأخطاء التي قد تحدث بيسر و سهولة
- تعد الخوارزمية من وسائل التوثيق

**ما دور مخطط سير العمليات في حل المشكلة**

مخطط سير العمليات هي التي تمثل وصفاً تصويرياً بالرسم لخطوات الخوارزمية لتكون أكثر وضوحاً ويمكن بواسطتها ملاحظة تتبع التسلسل المنطقي لحل المسألة بكل سهولة

**عدد مزايا و خصائص و فوائد استخدام خرائط سير العمليات .**

- تمكن المبرمج من الإلمام الكامل بالمسألة المراد حلها و السيطرة على كل أجزائها
- تساعد بيسر و سهولة على تعديل البرامج الموضوعة بمجرد النظر
- يعتبر الاحتفاظ برسوم مخطط سير العمليات لحلول مسائل معينة أمراً مهماً إذ يكون مرجعاً عند إجراء تعديلات عليها
- توفير وسيلة مناسبة ومساعدة في كتابة البرامج ذات التفرعات الكثيرة.

**لماذا سميت مخططات سير العمليات التتابعية بهذا الاسم (وضح المقصود)**

تكون فيه الخطوات متتابعة و متسلسلة دون الحاجة الى تكرار أو تفرع لأي خطوة من خطواتها

**اذكر انواع و أصناف مخططات سير العمليات**

1 ) مخططات سير العمليات التتابعية 2 ) مخططات سير العمليات ذات التفرع 3 ) مخططات سير العمليات ذات الدوران و التكرار

**لماذا سميت الخوارزميات بهذا الاسم ما اسم الكتاب الذي وضح فيه علم الخوارزميات و علم الجبر**

ابو جعفر محمد بن موسى الخوارزمي و الكتاب هو الجبر و المقابلة

**علل استخدام التوثيق في حل المسائل**

لكي يتسنى تطويره في المستقبل أو استخدامه من قبل أشخاص آخرين. ويتضمن التوثيق توضيحاً لطبيعة المشكلة وأنواع المدخلات والمخرجات ومخططات الحل وغيرها.

**لماذا ينصح باستخدام مخططات سير العمليات في حل المسائل بدلاً من الخوارزميات**

لأن مخطط سير العمليات تقوم مقام الخوارزمية و تكون أكثر وضوحاً من الخوارزمية ويمكن بواسطتها ملاحظة تتبع التسلسل المنطقي لحل المسألة بكل سهولة . غالباً ما تكون استخراج الخوارزمية من خريطة سير العمليات أسهل بكثير من كتابة الخوارزمية مباشرة

**لماذا تطلق على بعض لغات البرمجة ذات مستوى منخفض**

بسبب قربها من طريقة عمل الحاسوب و بعدها عن لغة الانسان و استخدامها رموز مختصرة في برامجها

**اكتب الحدث الذي تمثله الموز التالية في مخططات سير العمليات**

| الرمز | الحدث |
|---|---|
| | معالجة – عملية حسابية |
| | قرار |
| | ادخال و اخراج |

الحل

## لغة البرمجة بيسك

**عدد اثنين من ميزات لغات البرمجة علية المستوى**

سهولة تعلمها استخدامها لكتابة برامج امكانية برمجة الحواسيب المختلفة اللغة نفسها

**ما سبب بناء لغة بيسك؟**

تم بناء بيسك لتكون وسيلة تعليمية .

**علل يفضل استخدام متغيرات لها معنى**

تساعد على فهم البرنامج و متابعة تطوره و خطواته

**ما سبب ظهور لغات البرمجة عالية المستوى**

ظهور الحاسوب و دخوله حياة الإنسان في جمع المجالات و الميادين و كان لا بد من وجود وسيلة للتخاطب بين الإنسان و الآلة للتقليل من الفجوة التي بينهما

**عدد ثلاث من لغات البرمجة عالية المستوى**

**دلفي  بيسك ( Basic )  لغة HTML  لغة سي C  جافا  بيسك المرئية**

**أهم ميزات لغة البرمجة بيسك**

**تعتبر اللغة وسيلة تعليمية  لغة تفاعلية  لغة مستخدمة بكثرة وشعبية الانتشار**
**من ابسط لغات البرمجة و أسهلها  مناسبة لكافة الأعمار والمستويات**

**لغة بيسك لغة تفاعلية : هي اللغة التي تسمح بالاتصال المباشر بين المستخدم وجهاز الحاسوب أثناء إعداد البرنامج واستخدامه**
**مجموعة رموز اللغة : مجموعة من الرموز الخاصة و الحروف و الأرقام التي تستخدم للبرمجة أي أنها تلك الرموز الخاصة و الحروف و الأرقام التي تشكل كلمات و أوامر لغة البرمجة .**

**الثوابت :** قيم ثابتة لا تتغير أثناء تنفيذ البرنامج و هي نوعان **ثوابت عددية** و **ثوابت رمزية**
**المتغيرات :** هي أسماء تمثل مواقع في الذاكرة ذات قيم قابلة للتغير أثناء تنفيذ البرنامج . وهي نوعان **متغيرات عددية ومتغيرات رمزية**

**عند تحرير البرنامج قد يتعرض المبرمج الى أخطاء أثناء البرمجة  اذكر ثلاث منها**
**خطأ لغوي  خطأ تنفيذي  خطأ منطقي**

**ما وظيفة النافذة الفورية**
**تستخدم لكتبة جملة او أكثر من جمل بيسك و تنفيذها بشكل فوري لإظهار النتائج**

**ما هي شروط و قواعد اختيار أسماء المتغيرات**

1. يجب أن يبدأ اسم المتغير بحرف(يجب أن لا تبدأ بعدد)
2. أن لا يحتوي اسم المتغير على اي رمز خاص و تعتبر المسافة (الفراغ) من الرموز الخاصة
3. أن لا يكون اسم المتغير من كلمات كويك بيسك المحجوزة
4. يجب أن ينتهي اسم المتغير الرمزي بإشارة الدولار $ .
5. يجب أن لا يزيد اسم المتغير عن 40 خانة (بين رقم وحرف ) ان كان عددي (41) خانة ان كان رمزي
6. يفضل أن يكون للمتغير معنى يدل على المطلوب

**علل ( حتى يساعد على فهم البرنامج و متابعة تطوره )**

**اذكر قواعد أولوية حل التعبير الحسابي في بيسك بالترتيب**

1) الأولوية للأقواس و نبدأ من الأقواس الداخلية
2) الأس ^
3) الضرب ( * ) و القسمة بناتج حقيقي( / )
4) القسمة بناتج صحيح( \ )
5) باقي القسمة **MOD**
6) الجمع( + ) و الطرح( - )

**اذكر أربع طرق (خيارات أو أوامر) لتنفيذ البرنامج ؟**

- **من لائحة** RUN **ثم خيار (أمر)** START
- **مفتاحين** SHIFT + F5
- **مفتاح** F5
- **من شريط الحالة انقر على** <F5 = RUN>

**خطوات تشغيل برمجية الكويك بيسك**

- **انتقل إلى مكان وجود ملف التشغيل** ( QBASIC.EXE ) **وانقر عليه نقرا مزدوجا**
- **عندما تظهر الشاشة الترحيبية اضغط على مفتاح الخروج** ( ESC ) **للخروج منها ، وعندها يتم الدخول إلى الشاشة الرئيسية .**

**اذكر ثلاثة من أهم اللوائح و التي نتعامل معها باستمرار في برمجية بيسك**

**ملف** ( File )  **تحرير** ( Edit )  **عرض** ( View )
**بحث** ( Search )  **تنفيذ** ( Run )  **تصحيح** ( Debug )  **خيارات** ( Option )

**ما هي اهم الخيارات داخل لائحة FILE**

( *New* ) ( *Open* ) ( *Save* ) ( *Save As* ) (*Print* ) ( *Exit* )

**ما هي اهم الخيارات داخل لائحة RUN**

***Start*** ***Restart*** ***Continue***

**ما الوظيفة التي تؤديها كل من المفاتيح التالية في برمجية بيسك**

| | |
|---|---|
| ✍ ESC | الخروج من الشاشة الترحيبية |
| ✍ ALT | تفعيل شريط اللوائح |
| ✍ F5 | تنفيذ البرنامج |
| ✍ F6 | للتنقل بين حيز العمل و النافذة الفورية |
| ✍ ENTER | ادخال تعليمات جديدة (ادخال اسطر جديدة) |
| ✍ الأسهم | التنقل بين اللوائح و خياراتها |

**ماهو المفتاح المستخدم لتنفيذ البرامج**

F5

**اذكر ثلاث حالات لظهور رسالة الخطأ (Redo from start)**

- ❖ اختلاف عدد القيم في شاشة المخرجات عن المتغيرات
- ❖ اختلاف نوع القيم في شاشة المخرجات عن المتغيرات
- ❖ وجود فاصلة منقوطة بين القيم فى شاشة المخرجات

**ما الامتداد الذي تعطيه برمجية بيسك لملفاتها**

BAS

**ما هو عمل الأمر Continue في برمجية بيسك**

اكمال تنفيذ البرامج من حيث توقف

**عدد رموز لغة البرمجة بيسك**

الحروف الارقام الرموز الخاصة

**ما الامتداد التشغيلي لبرمجية بيسك**

EXE

**ما سبب ظهور لغات البرمجة عالية المستوى**

ظهور الحاسوب و دخوله حياة الإنسان في جمع المجالات و الميادين و كان لا بد من وجود وسيلة للتخاطب بين الإنسان و الآلة للتقليل من الفجوة التي بينهما

- ✍ اسم الملف التشغيلي لبرمجية بيسك QBASIC.EXE - و امتداد الملف هو EXE
- ✍ يسمى ملف لغة QBASIC برنامجا ، ويعطى اسما يحمل الامتداد BAS
- ✍ لا يتم تنفيذ البرنامج الا اذا كان خاليا من الاخطاء
- ✍ ترقيم الأسطر في البيسك اختياري
- ✍ تستخدم الأقواس في الكويك بيسك لتغيير الأولويات و لتسهيل قراءة التعبير
- ✍ مميزات لغة QBASIC انه يمكن إضافة سطر أو حذفه و كذلك يمكن تحديد الجمل و الكلمات و الأسطر واجراء عمليات القص و النسخ و اللصق

- ☒ **البرمجة:** هي طريقة للتخاطب بين الإنسان و الحاسوب لانجاز عمل معين و الاستفادة من قدراته لحل مسائل متنوعة
- ☒ **لغة الآلة :** هي تنفيذ و تمييز مجموعات التعليمات الخاصة بالحاسوب فقط و المعبر عنها بالنظام الثنائي (1 , 0 )
- ☒ **البرنامج :** مجموعة من التعليمات المكتوبة بإحدى لغات البرمجة التي تهدف الى تنفيذ أمر معين من اجل تحقيق هدف للمستخدم
- ☒ **المترجم :** برنامج يقوم بترجمة البرنامج المكتوب بإحدى لغات البرمجة عالية المستوى (البرنامج المصدري ) إلى برنامج مكتوب بلغة الآلة (البرنامج الهدف) لكي يستطيع الحاسوب فهم البرنامج المكتوب بلغات البرمجة المختلفة .

☒ مم تتكون التعليمات التي يكتب بها البرنامج

**تتكون من اختصارات انجليزية لكلمات معلومة و تعابير حسابية و جبرية و منطقية**

**اكتب وظيفة كل من كلمات بيسك المحجوزة الآتية**

الحل

1) PRINT — 1. إظهار النتائج مطبوعة على شاشة المخرجات
2) INPUT — 2. لإدخال البيانات إلى الحاسوب في شاشة المخرجات عند تنفيذ البرنامج
3) REM — 3. تستخدم لتسجيل الملاحظات داخل البرنامج
4) CLS — 4. تستخدم لمسح و تنظيف شاشة المخرجات حسب ورودها في البرنامج
5) LET — 5. تستخدم هذه الجملة لإعطاء و إسناد المتغيرات قيما من النوع نفسه
6) END — 6. تستخدم للإعلان عن نهاية تنفيذ البرنامج حسب ورودها
7) AND — 7. هو معامل منطقي يعطي ناتجا صوابا إذا كان ناتج كل من التعبيرين المنطقيين البسيطين صوابا ويعطي ناتجا خطأً إذا كان ناتج كلا التعبيرين المنطقيين البسيطين أو احدهما خطأ.
8) OR — 8. هو معامل منطقي يعطي ناتجا صوابا إذا كان ناتج أحد التعبيرين المنطقيين البسيطين أو كلاهما صوابا ويعطي ناتجا خطأً إذا كان ناتج كلا التعبيرين المنطقيين البسيطين خطأ.
9) NOT — 9. هو معامل منطقي يعطي ناتجا صوابا إذا كان ناتج التعبير المنطقي البسيط خطأ ويعطي ناتجا خطأً إذا كان ناتج التعبير البسيط المنطقي صوابا.

**تعد لغة البيسك من أكثر اللغات شعبية و استخدام**

بسبب بساطة اللغة و أوامرها و لسهولة تعلمها من قبل كافة الأعمار و مختلف المستويات

**استخدام العنونة في جملة طباعةPRINT**

تستخدم العنونة في جملة طباعةPRINT لعرض و توضيح النتائج وإظهار الحقول و عناوينها بشكل مناسب

**استخدام رسالة الإعلام في جملة الإدخال INPUT**

تستخدم رسالة الإعلام في جملة الإدخال INPUT لإعلام المستخدم بنوعية البيانات الواجب إدخالها وعددها و ذلك لتجنب الادخالات الخاطئة

**استخدام الفاصلة المنقوطة في جملة طباعةPRINT**

تستخدم الفاصلة المنقوطة في جملة الطباعة PRINT لإلغاء إظهار النتائج في حقول تلقائية حيث تطبع النتائج في شاشة المخرجات بترك فراغ واحد قبل القيم العددية الموجبة وفراغا واحدا بعدها بينما تترك فراغا واحدا بعد القيم العددية السالبة ولا تترك أي فراغ قبل القيم الرمزية أو بعدها

✍ **اي حل صحيح يحقق المطلوب من السؤال هو صحيح**

✍ **جميع الامثلة الواردة في اكتب خوارزميات أو ارسم مخطط سير العمليات أو كتابة البرامج يجوز التبديل بينها حسب ما يطلبه السؤال**

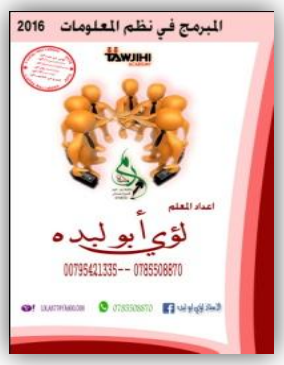
المبرمج في نظم المعلومات 2016
لؤي أبو لبده

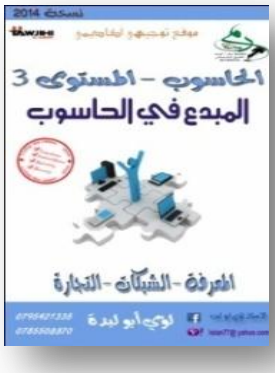
الحاسوب – المستوى 3
المبدع في الحاسوب
المعرفة - الشبكات - التجارة
لؤي أبو لبدة

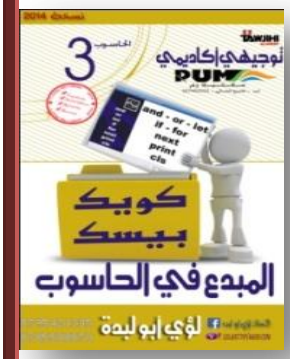
3
كويك بيسك
المبدع في الحاسوب
لؤي أبو لبدة

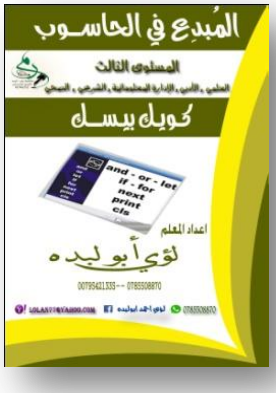
المُبدِع في الحاسوب
المستوى الثالث
كويك بيسك
لؤي أبو لبده

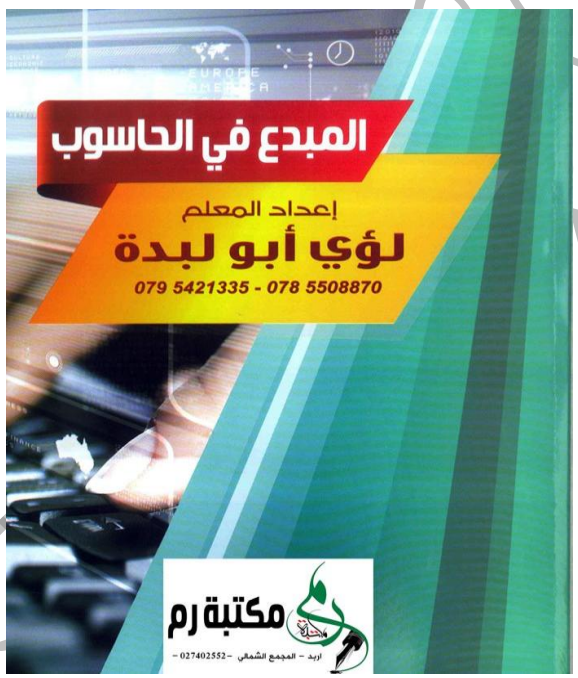
المبدع في الحاسوب
إعداد المعلم
لؤي أبو لبدة
079 5421335 - 078 5508870
مكتبة رم

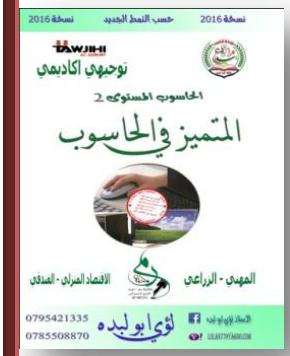
توجيهي أكاديمي
الحاسوب المستوى 2
المتميز في الحاسوب
المهني - الزراعي
الاقتصاد المنزلي - الفندقي
لؤي أبو لبده

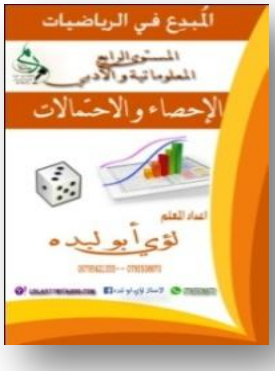
المُبدِع في الرياضيات
المستوى الرابع
الإحصاء والاحتمالات
لؤي أبو لبده

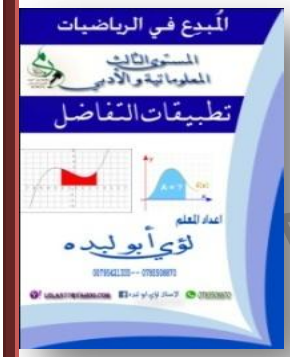
المُبدِع في الرياضيات
المستوى الثالث
تطبيقات التفاضل
لؤي أبو لبده

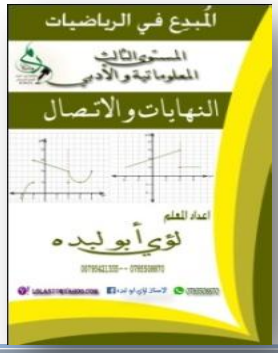
المُبدِع في الرياضيات
المستوى الثالث
النهايات والاتصال
لؤي أبو لبده

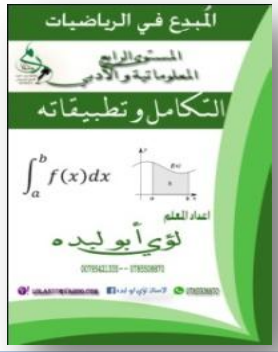
المُبدِع في الرياضيات
المستوى الرابع
التكامل وتطبيقاته
لؤي أبو لبده

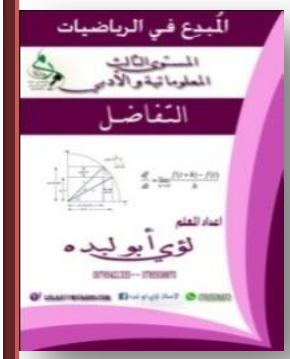
المُبدِع في الرياضيات
المستوى الثالث
التفاضل
لؤي أبو لبده